Unidad 7, Lección 4

Características de los rectángulos, los rombos y los cuadrados

Averigüemos qué hace que los rectángulos, los rombos y los cuadrados sean lo que son.

Calentamiento

Cuáles tres van juntos: Más características

¿Cuáles 3 van juntas?

A

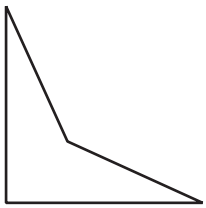

B

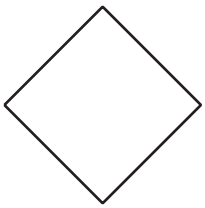

C

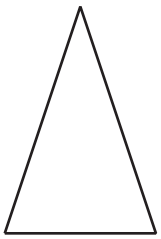

D

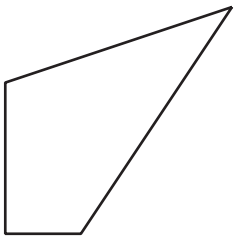

Actividad 1

¿Qué hace que estas figuras sean así?

1. Estos son triángulos rectángulos.

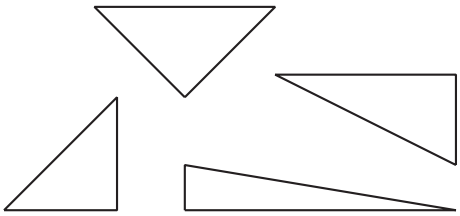

Estos no son triángulos rectángulos.

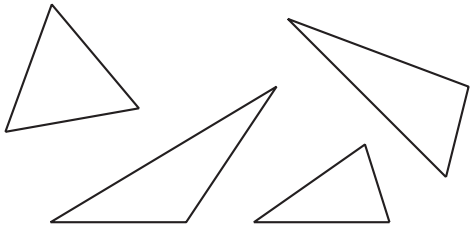

a.

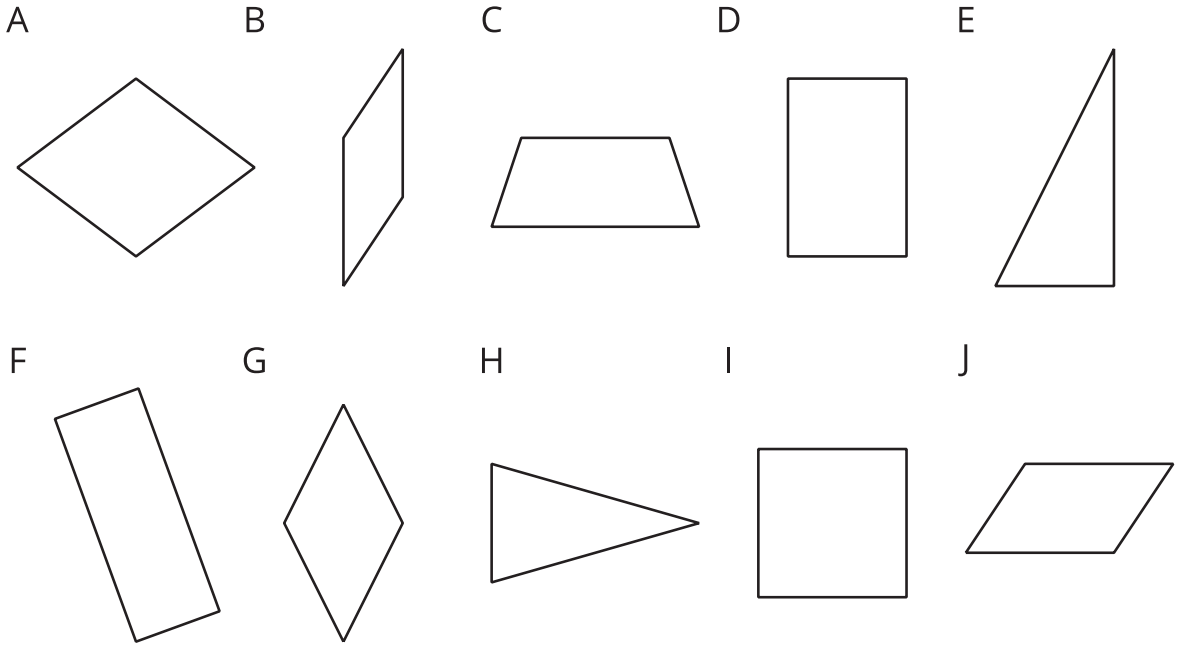

¿Cuáles de los siguientes son triángulos rectángulos? Márcalos.

b. ¿Qué hace que una figura sea un triángulo rectángulo?

2. Estos son rectángulos.

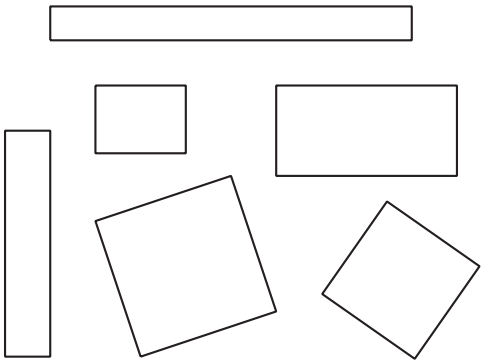

Estos no son rectángulos.

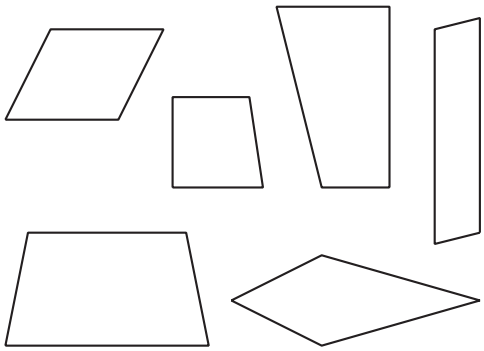

a.

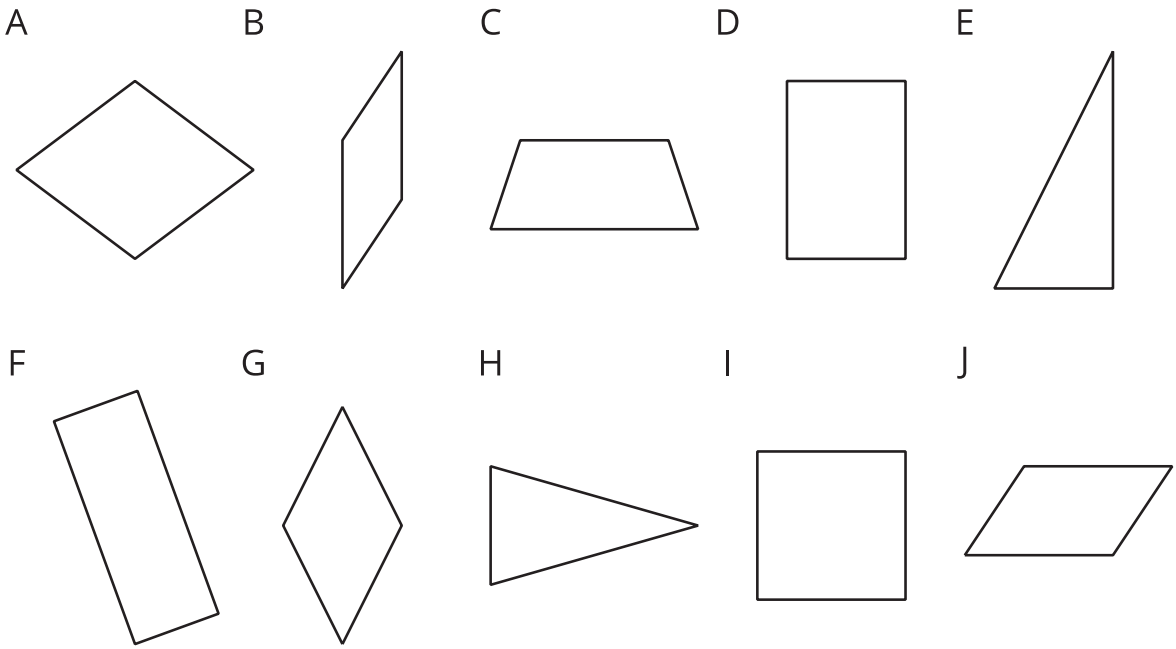

¿Cuáles de los siguientes son rectángulos? Márcalos.

b. ¿Qué hace que una figura sea un rectángulo?

CC BY NC 2024
Illustrative Mathematics®

3. Estos son rombos.

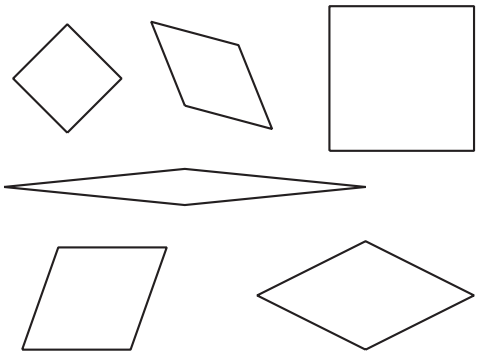

Estos no son rombos.

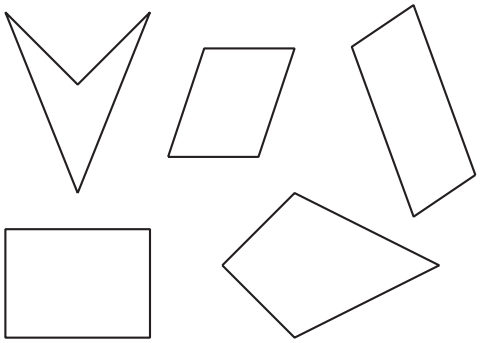

a.

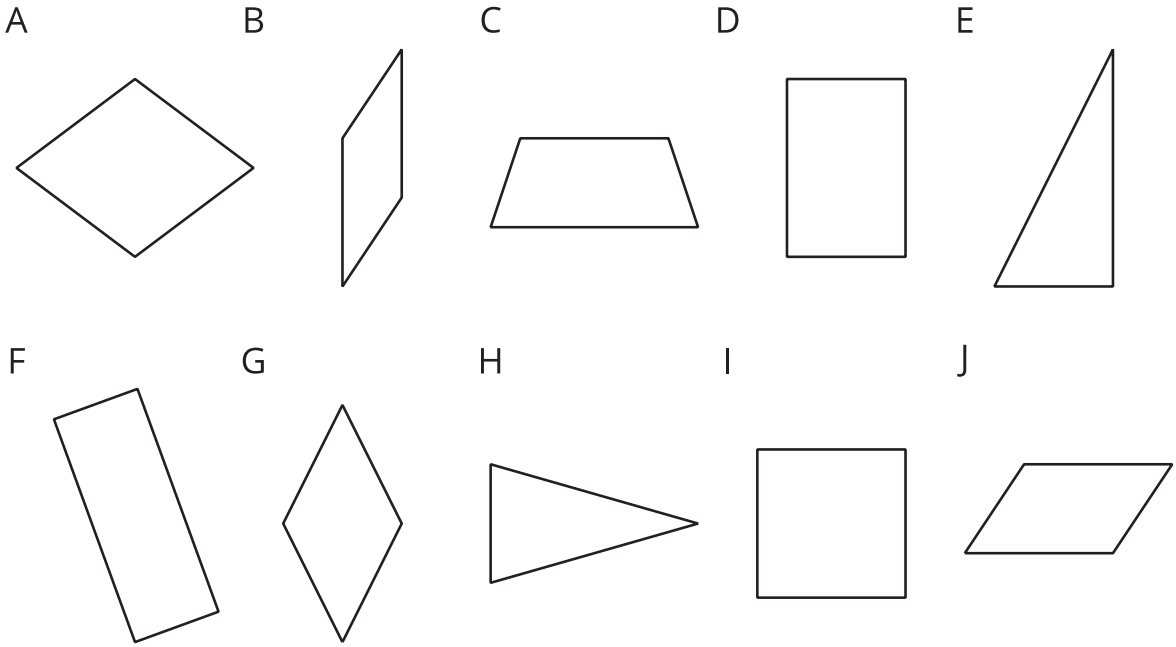

¿Cuáles de los siguientes son rombos? Márcalos.

b. ¿Qué hace que una figura sea un rombo?

4. Estos son cuadrados.

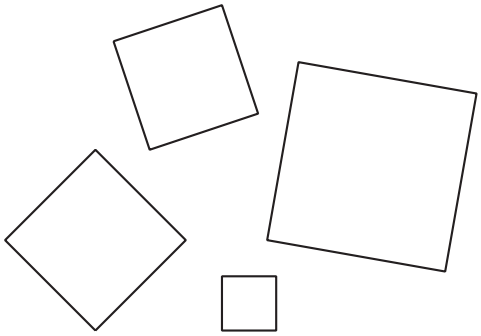

Estos no son cuadrados.

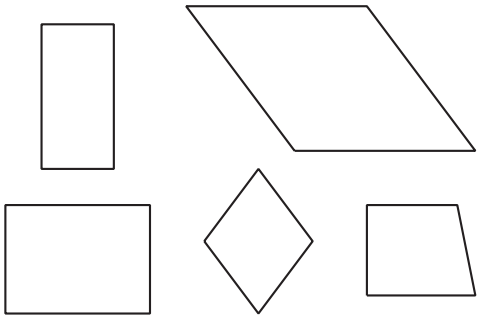

a.

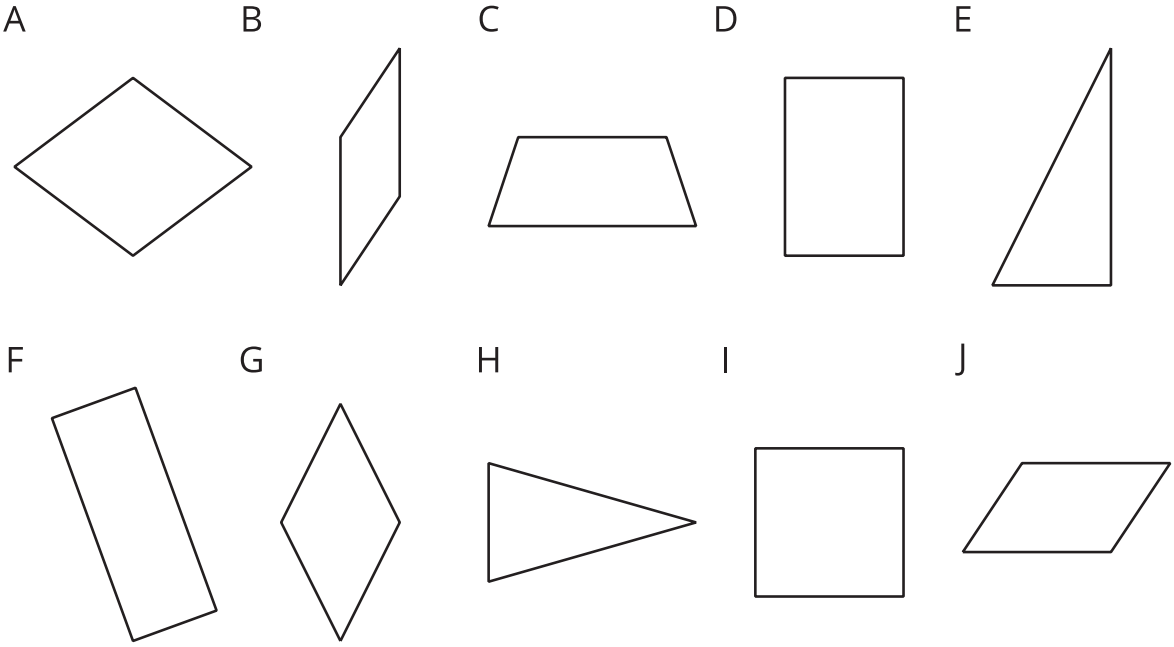

¿Cuáles de los siguientes son cuadrados? Márcalos.

b. ¿Qué hace que una figura sea un cuadrado?