1.

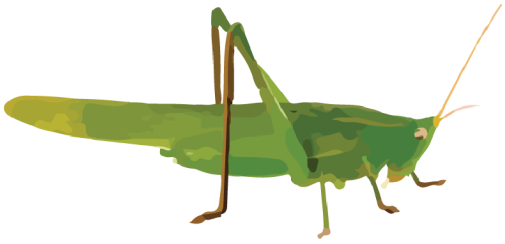

El saltamontes tiene la misma longitud que una torre de _____ cubos.

_____

2.

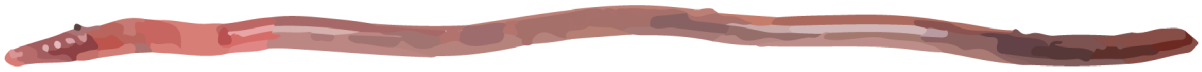

La lombriz tiene la misma longitud que una torre de _____ cubos.

_____

3.

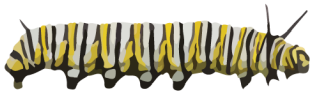

La oruga tiene la misma longitud que una torre de _____ cubos.

_____

CC BY NC 2024 Illustrative Mathematics®

4.

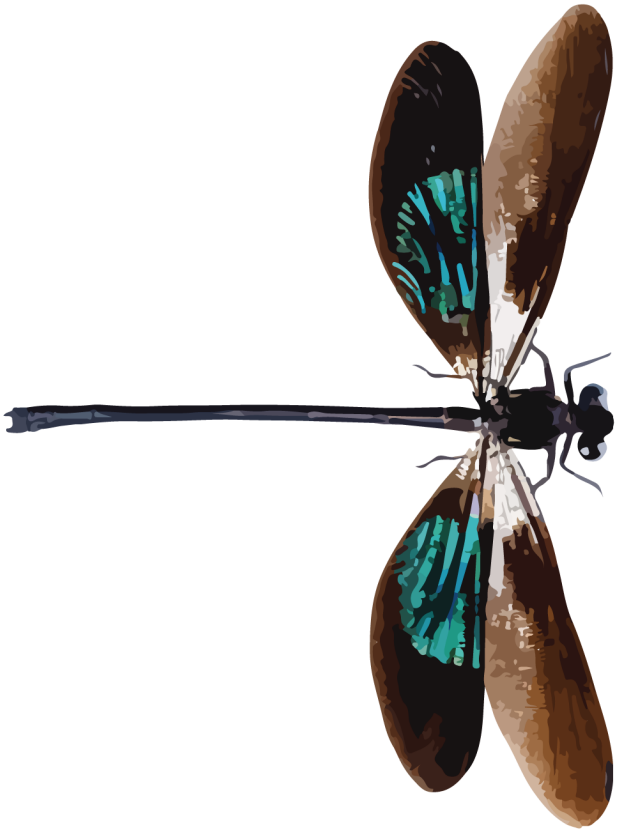

La libélula tiene la misma longitud que una torre de _____ cubos.

_____

5.

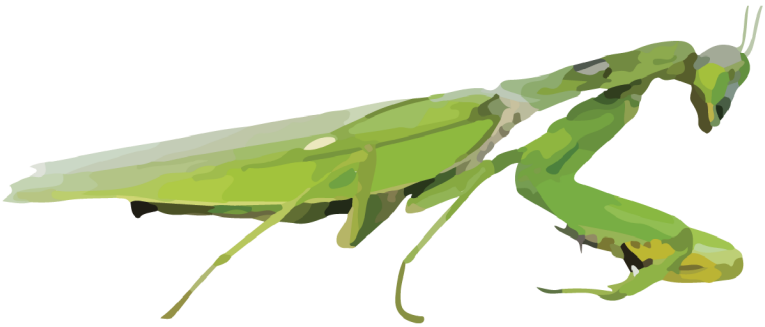

La mantis religiosa tiene la misma longitud que una torre de _____ cubos.

_____

CC BY NC 2024 Illustrative Mathematics®

1.

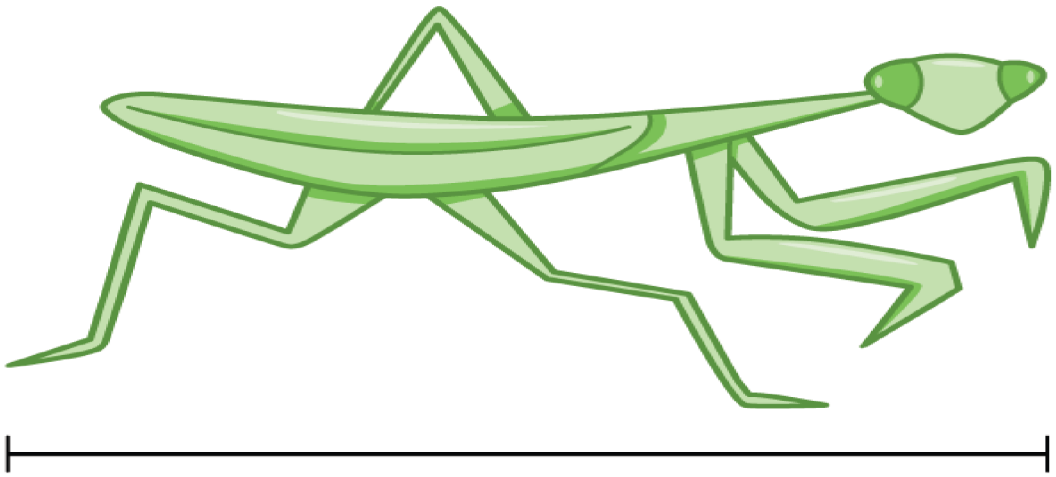

La mantis religiosa mide _____ cubos de largo.

2.

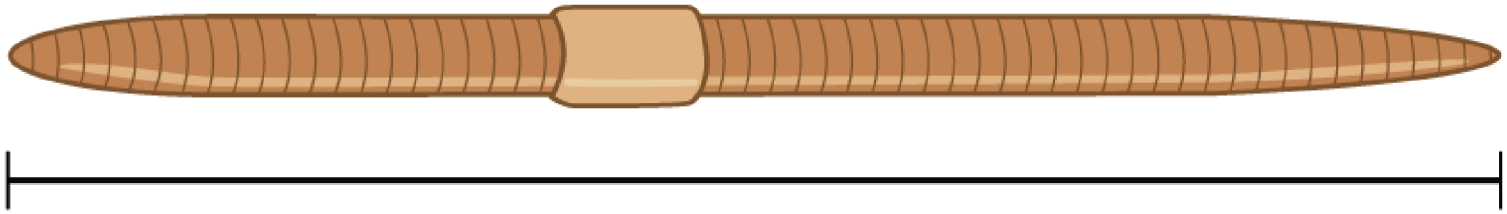

La lombriz mide _____ cubos de largo.

CC BY NC 2024 Illustrative Mathematics®

3.

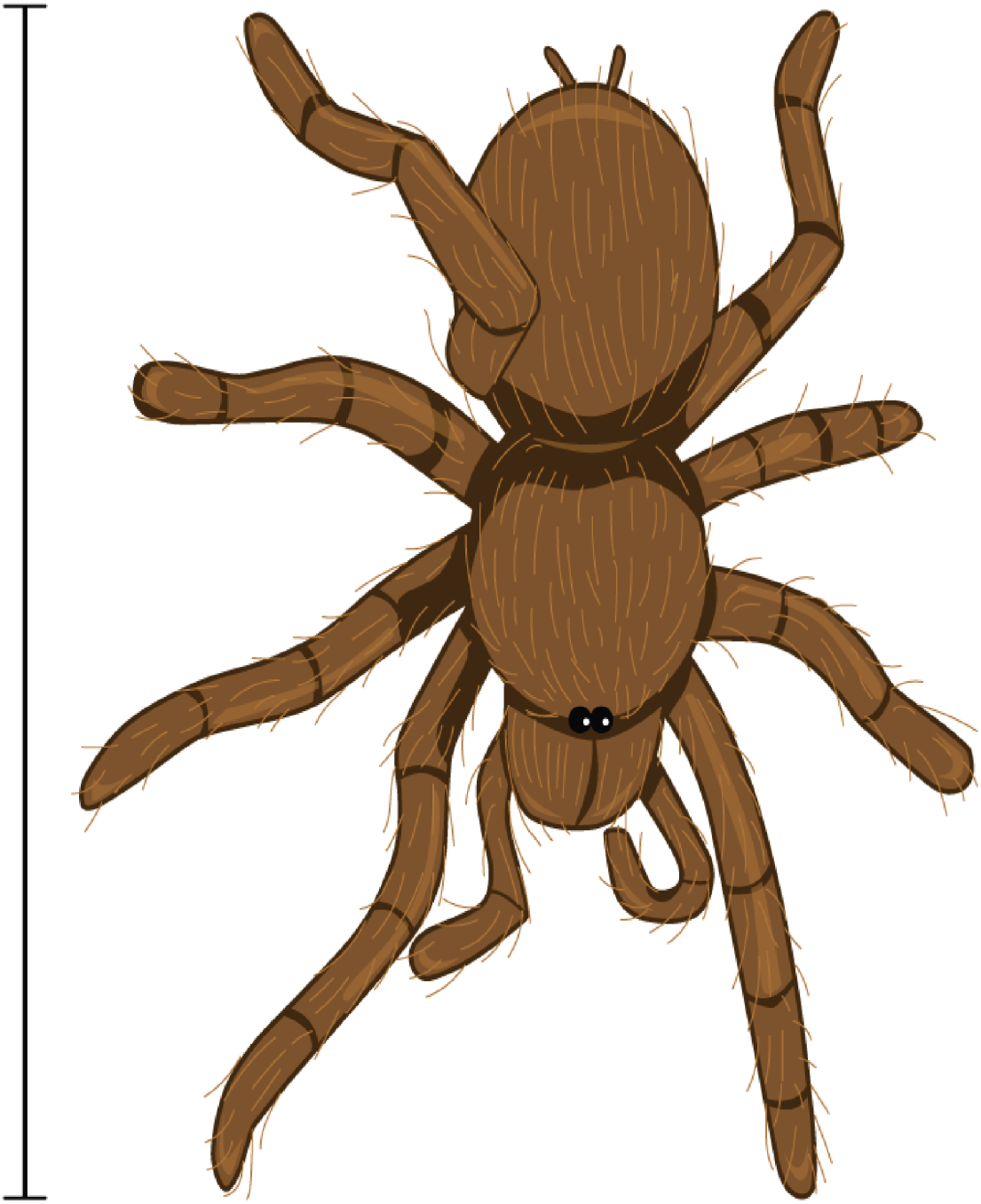

La tarántula mide _____ cubos de largo.

4.

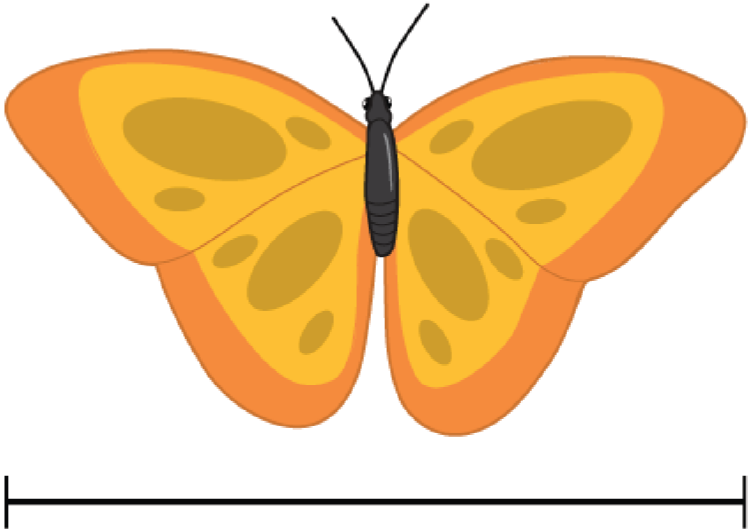

La mariposa mide _____ cubos de largo.

5.

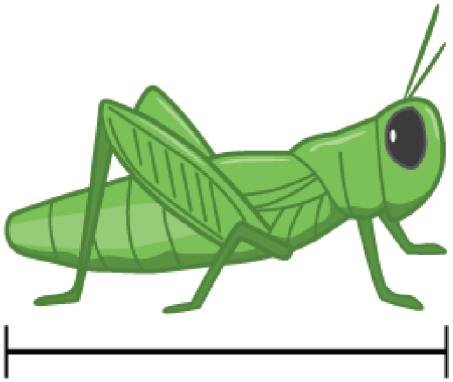

El saltamontes mide _____ cubos de largo.

6.

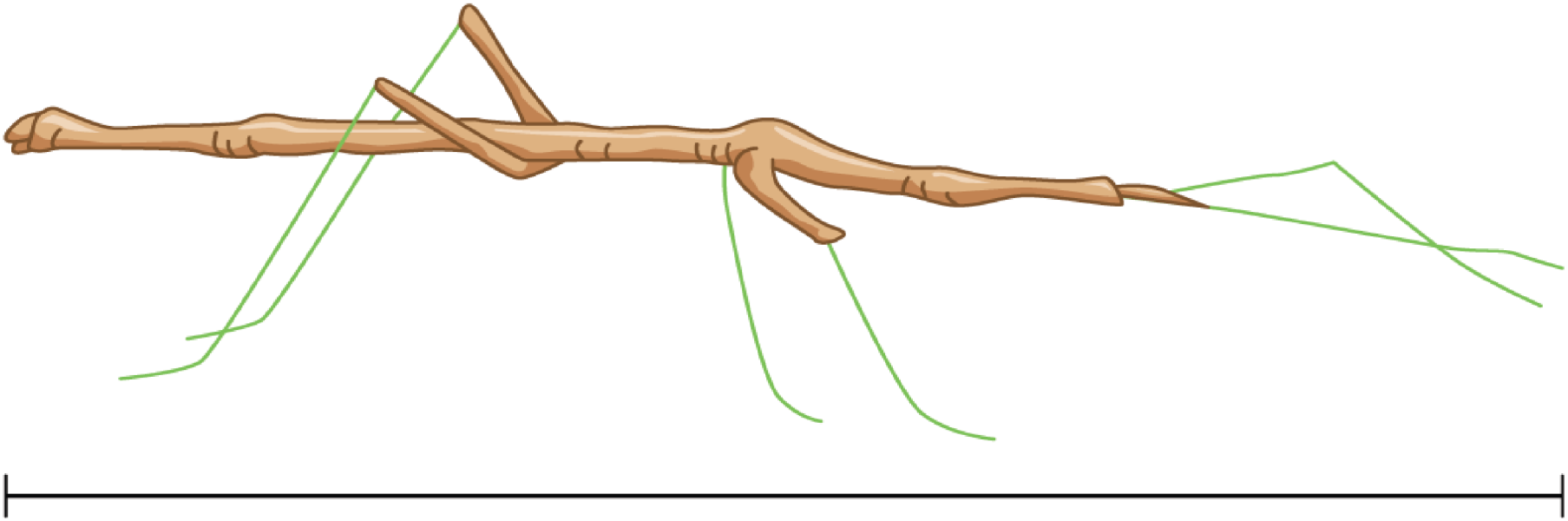

El insecto palo mide _____ cubos de largo.

CC BY NC 2024 Illustrative Mathematics®