Unidad 6, Lección 7

Formemos números con 10 y más (parte 1)

Completemos tableros de 10 y pongamos unos más.

 CC BY NC 2024
Illustrative Mathematics®

Actividad 2

Agreguemos más fichas

número

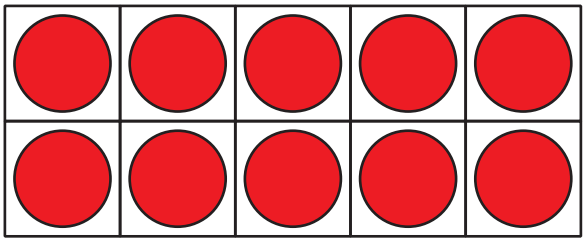

_____

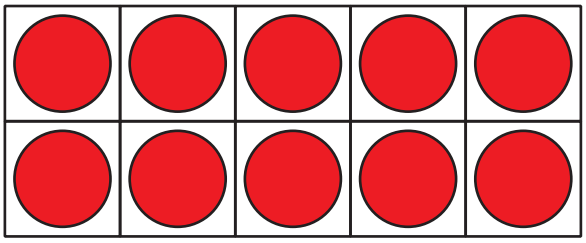

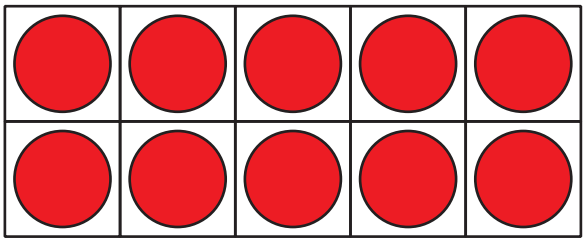

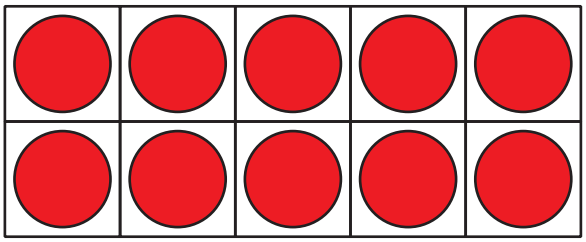

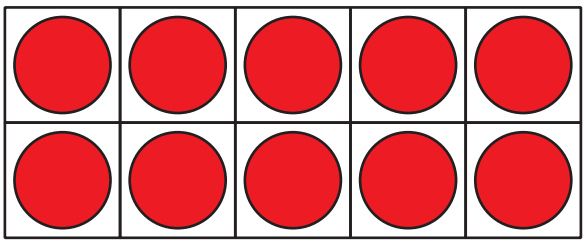

_____

 CC BY NC 2024
Illustrative Mathematics®

 CC BY NC 2024
Illustrative Mathematics®

Actividad 3

Centros: Momento de escoger

Escoge un centro.

Carrera con números

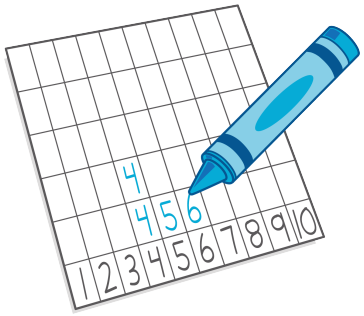

Construcción de torres

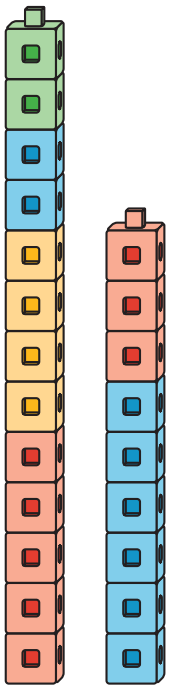

Agarra y cuenta

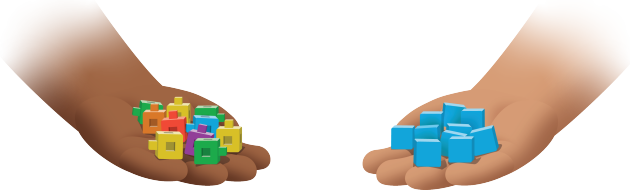

Encuentra la pareja

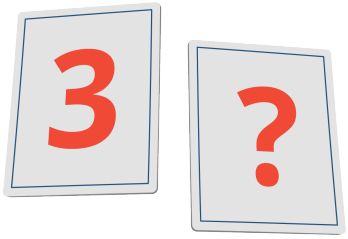

 CC BY NC 2024
Illustrative Mathematics®