Unidad 1, Lección 10

Usemos gráficas de dibujos y gráficas de barras para representar datos

Hagamos nuestras propias gráficas de dibujos y de barras.

Calentamiento

Cuáles tres van juntos: Datos

¿Cuáles 3 van juntas?

A

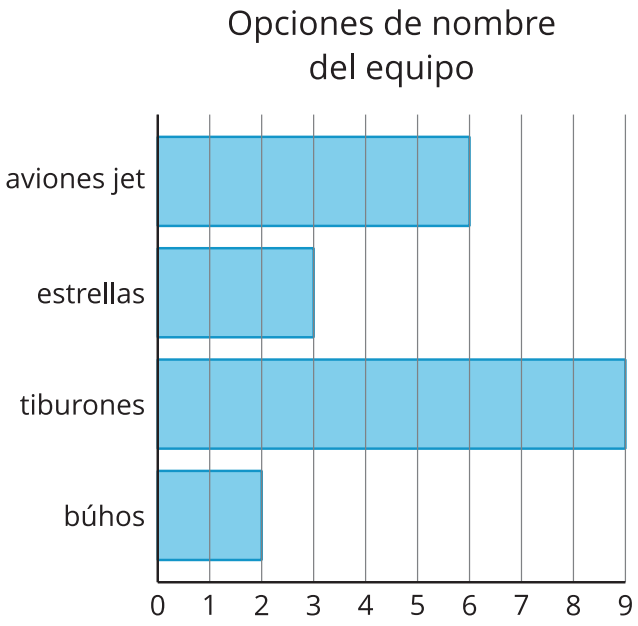

B

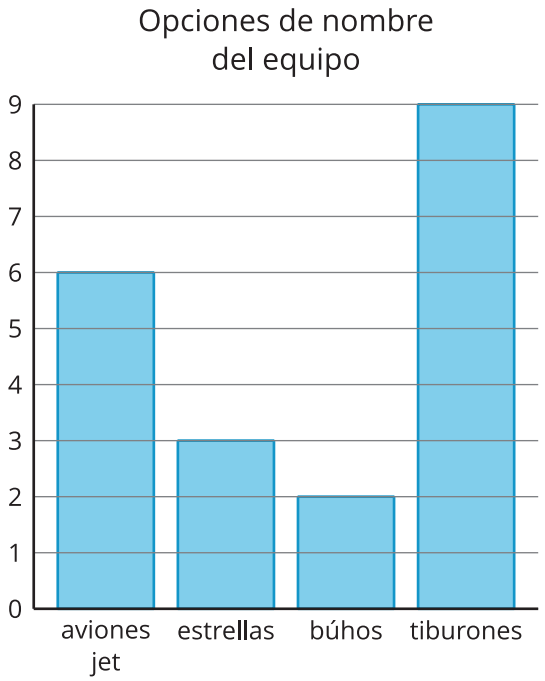

C

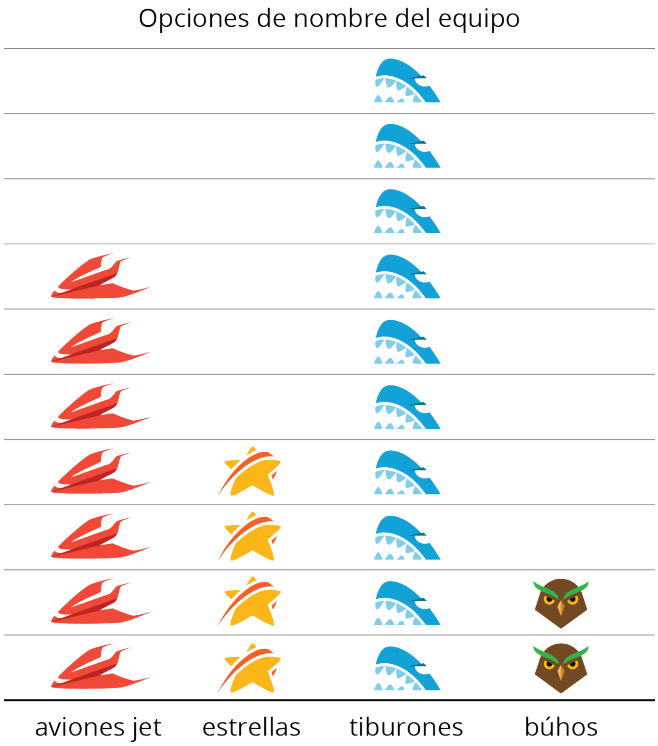

D

aviones jet	estrellas	tiburones	búhos
6	3	9	2

CC BY NC 2024
Illustrative Mathematics®

Actividad 1

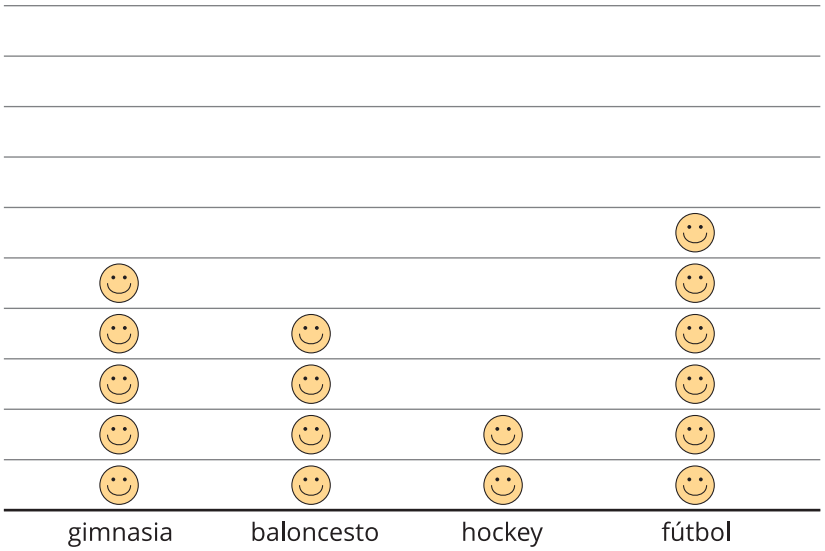

Hagamos gráficas de dibujos

Deportes favoritos de los estudiantes de segundo grado

CC BY NC 2024
Illustrative Mathematics®

Representa en una gráfica de dibujos los datos que se muestran en tu tabla.

Tabla # _____

 CC BY NC 2024
Illustrative Mathematics®

Actividad 2

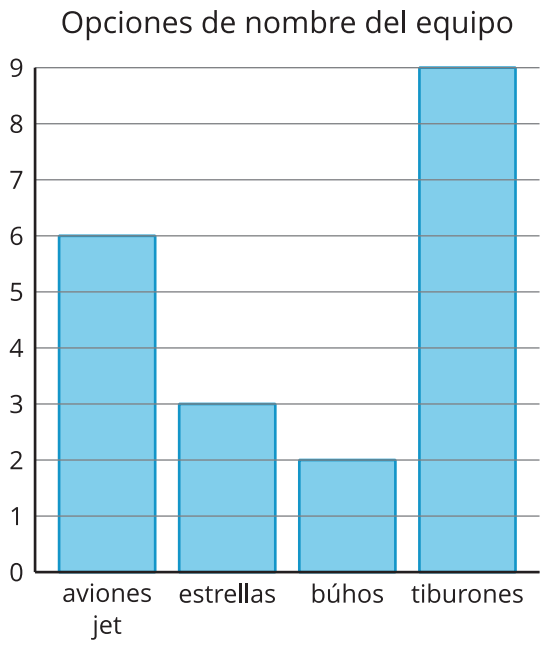

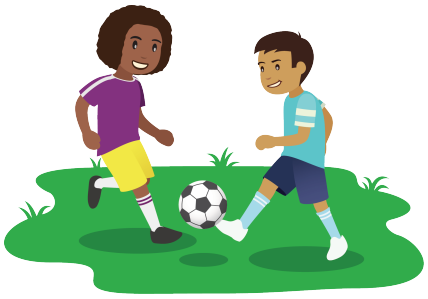

Dibujemos gráficas de barras

Representa en una gráfica de barras los datos de tu tabla.

Tabla # _____

 CC BY NC 2024
Illustrative Mathematics®