Unidad 6, Lección 8

Formemos números con 10 y más (parte 2)

Usemos tableros de 10, puntos o fichas.

Calentamiento

Cuántos ves: Números en un tablero de 10

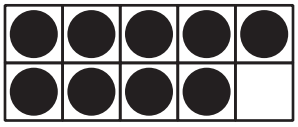

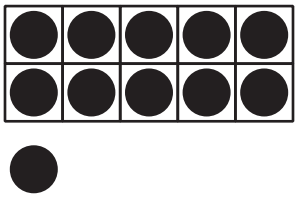

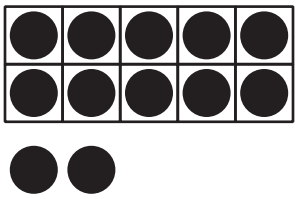

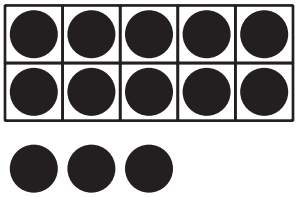

¿Cuántos ves?
¿Cómo lo sabes?, ¿qué ves?

Actividad 2

Formemos cada número

11

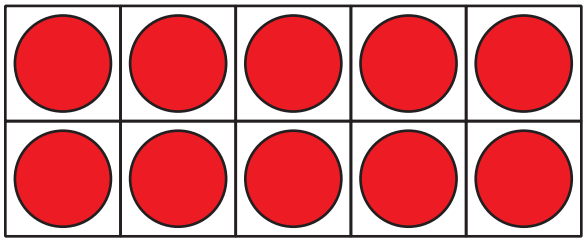

19

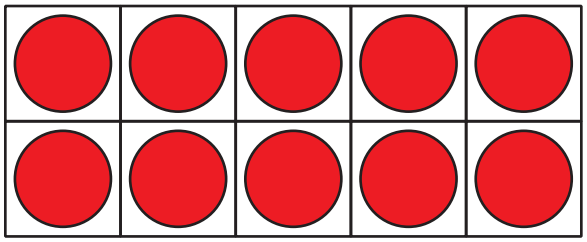

15

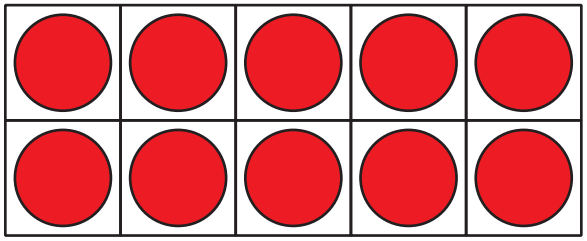

17

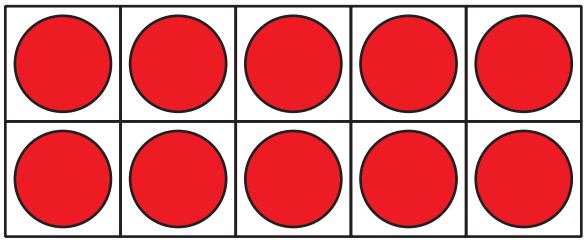

14

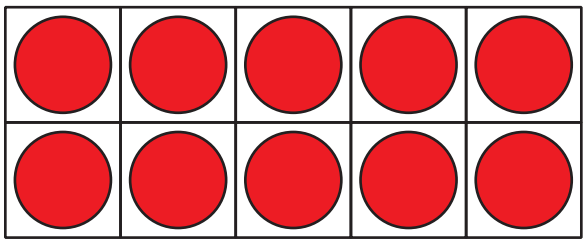

12

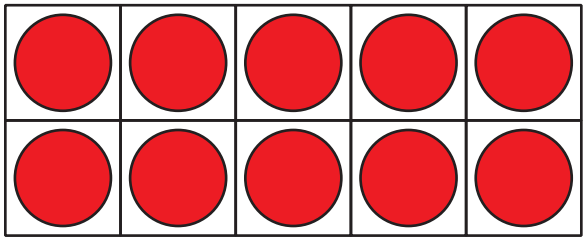