Card Sort: Match Stories and Equations
J

$$7 + 2 = \square$$

Card Sort: Match Stories and Equations
K

$$9 = 5 + \square$$

Card Sort: Match Stories and Equations
L

$$4 + 5 = \square$$

Card Sort: Match Stories and Equations
M

$$9 - 6 = \square$$

Card Sort: Match Stories and Equations
N

$$9 - 5 = \square$$

Card Sort: Match Stories and Equations
O

$$9 = \square + \square$$

Card Sort: Match Stories and Equations
P

$$4 + \square = 9$$

Card Sort: Match Stories and Equations
Q

$$6 + \square = 9$$

Card Sort: Match Stories and Equations
R

$$9 - 4 = \square$$

Card Sort: Match Stories and Equations
S

$$9 - 3 = \square$$

CC BY NC 2024 Illustrative Mathematics®

Card Sort: Match Stories and Equations
T

$$9 = 7 + \square$$

Card Sort: Match Stories and Equations
U

$$3 + \square = 9$$

Card Sort: Match Stories and Equations
V

$$9 - 7 = \square$$

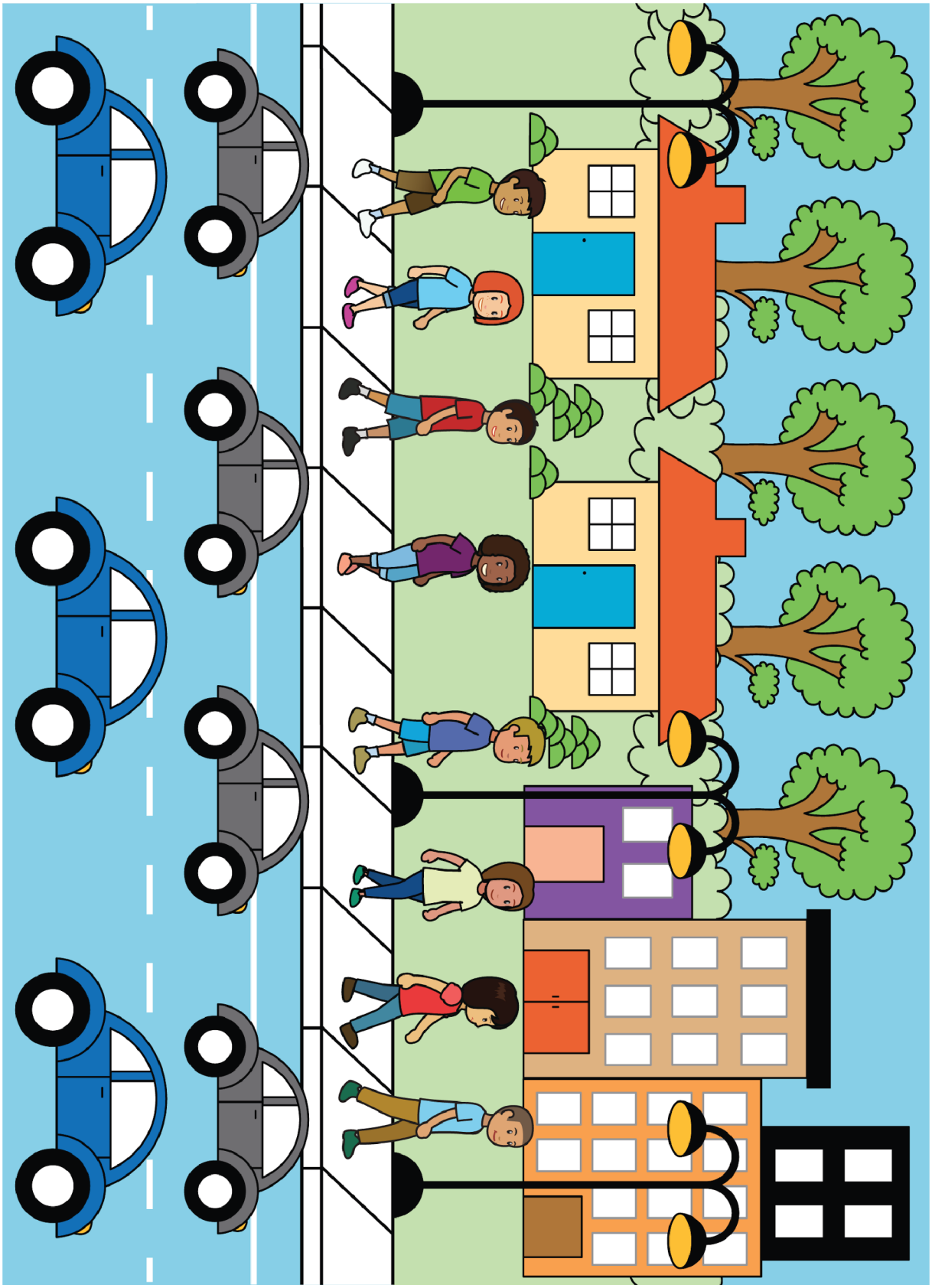

Imagen A

CC BY NC 2024 Illustrative Mathematics®

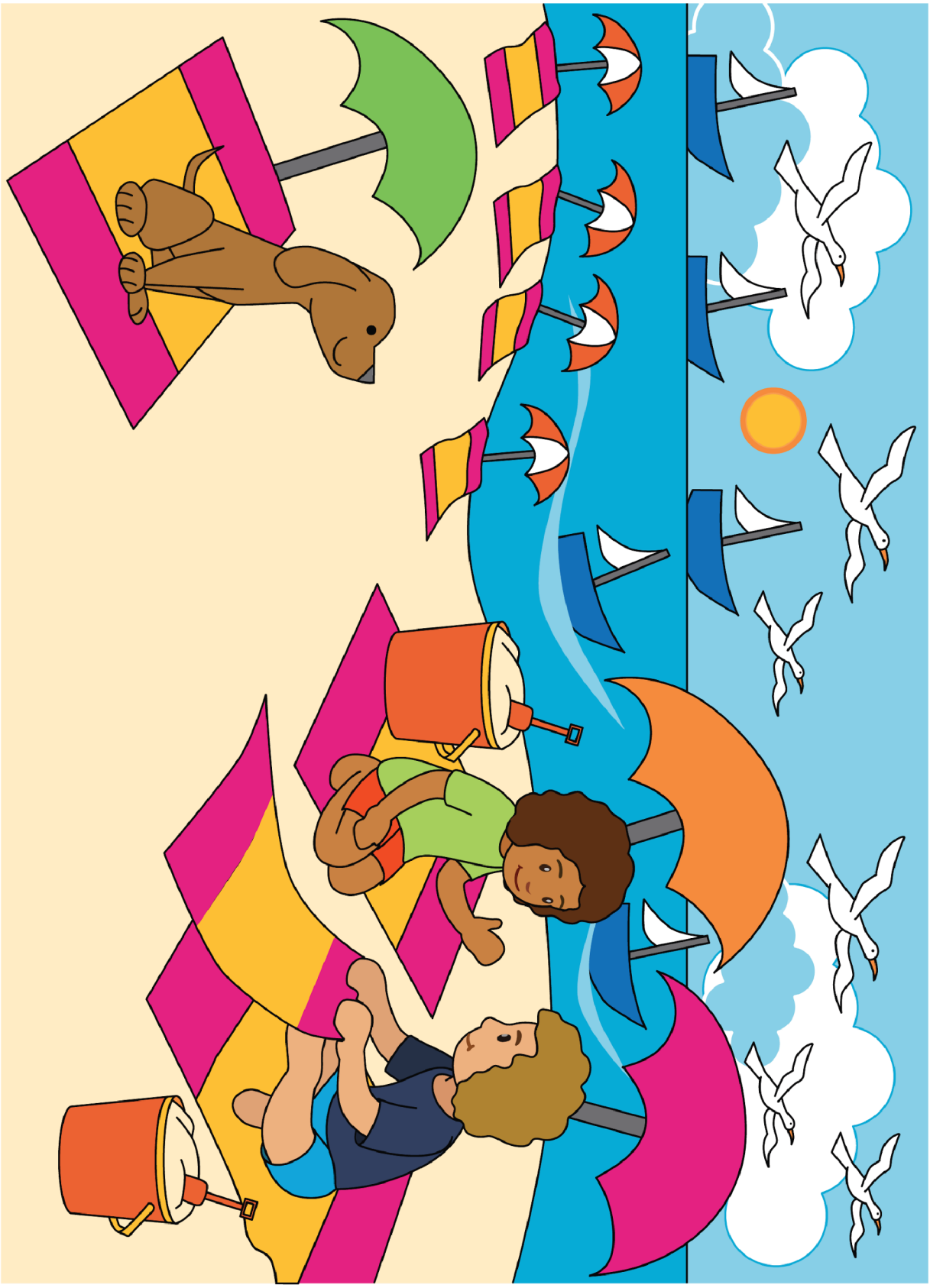

Imagen B

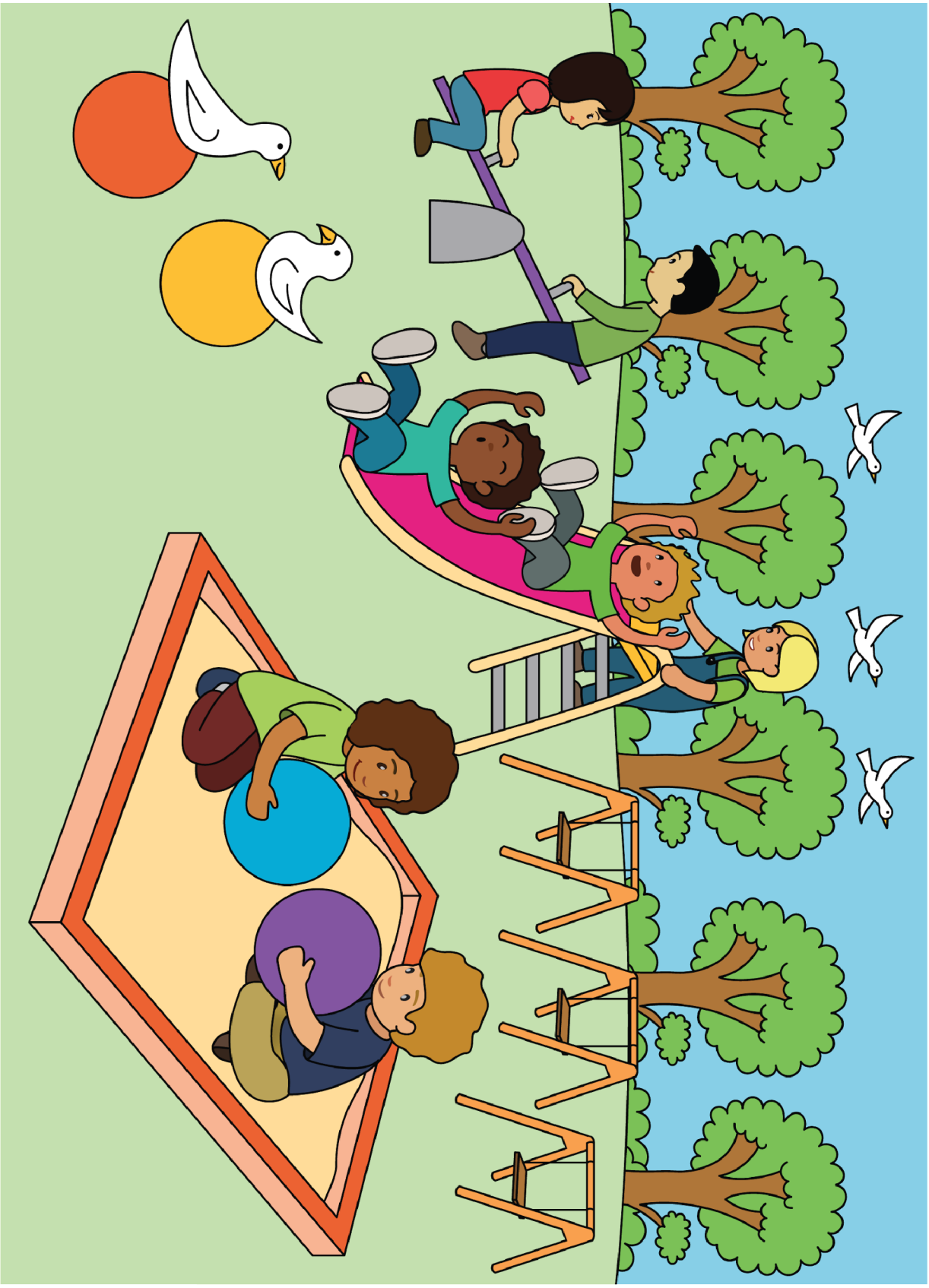

Imagen C

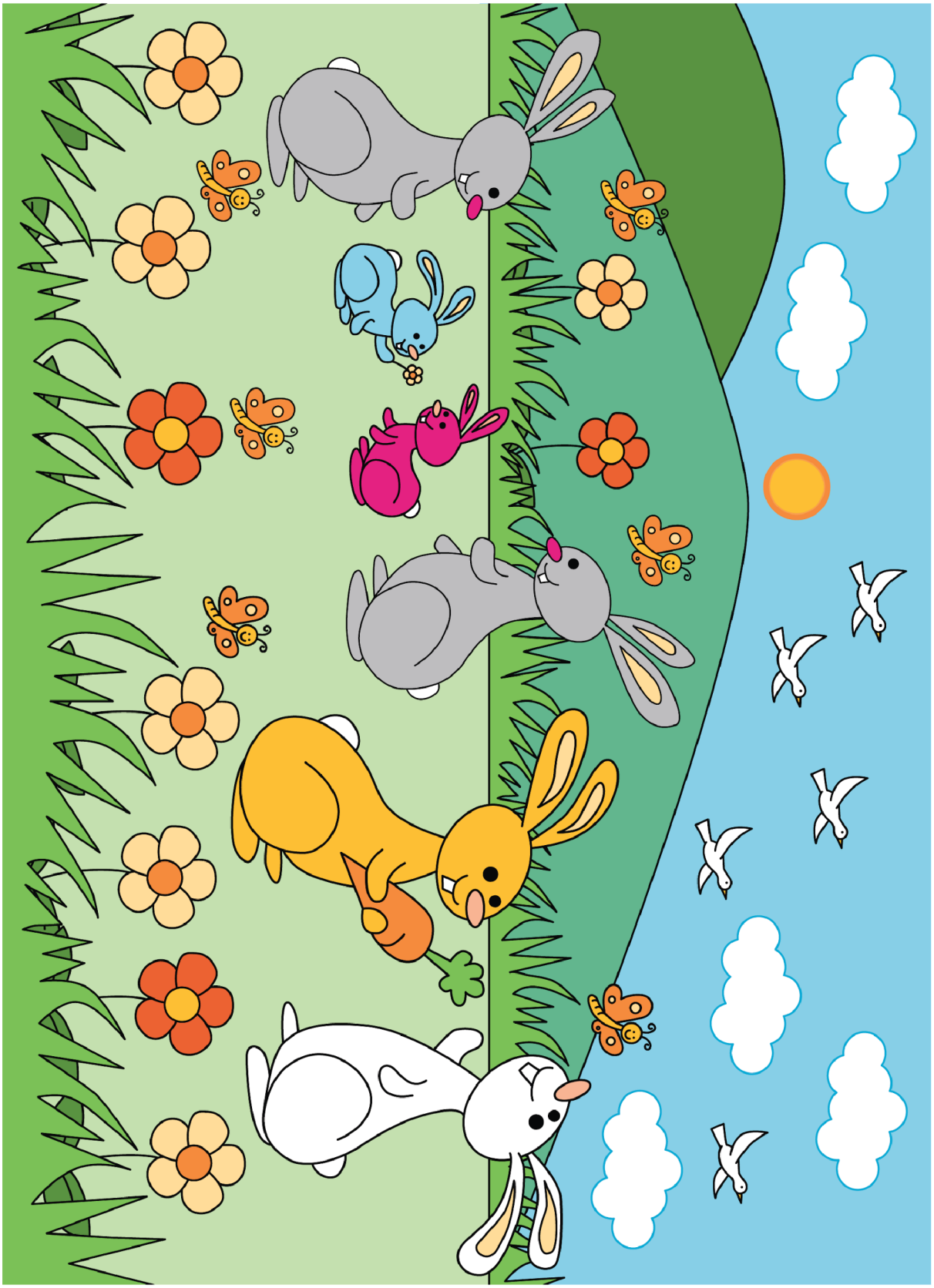

Imagen D

CC BY NC 2024 Illustrative Mathematics®

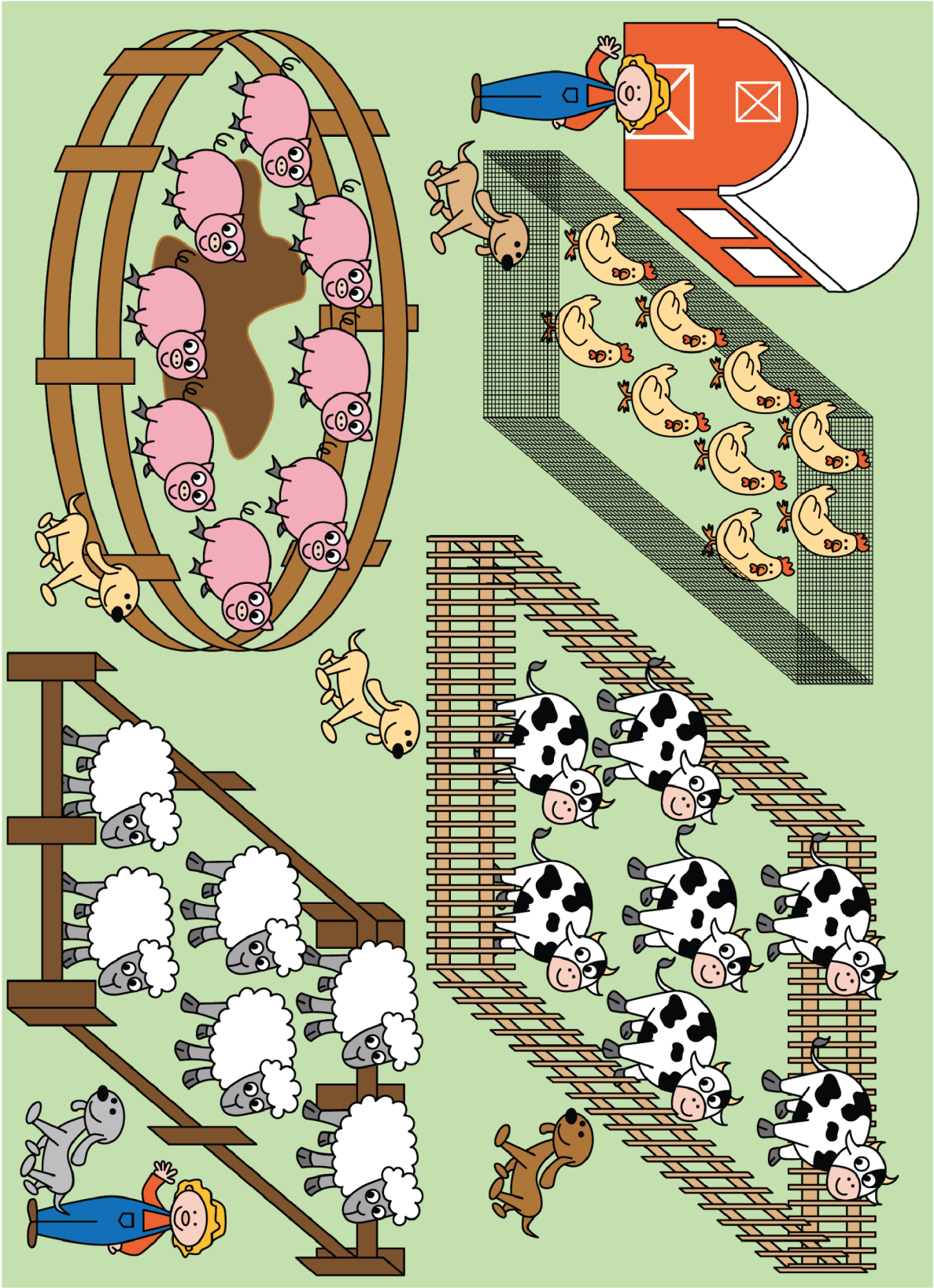

Imagen E

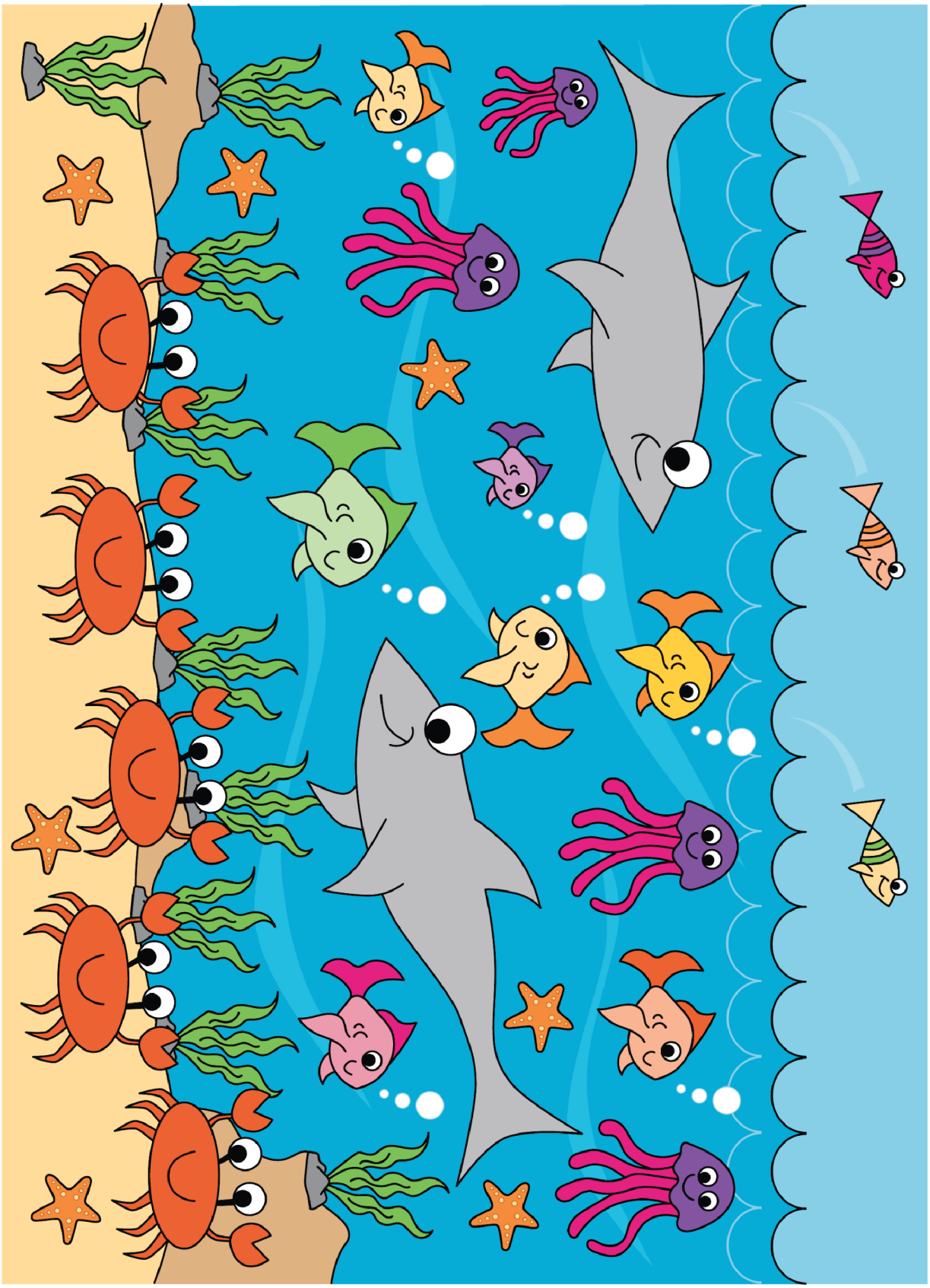

Imagen F

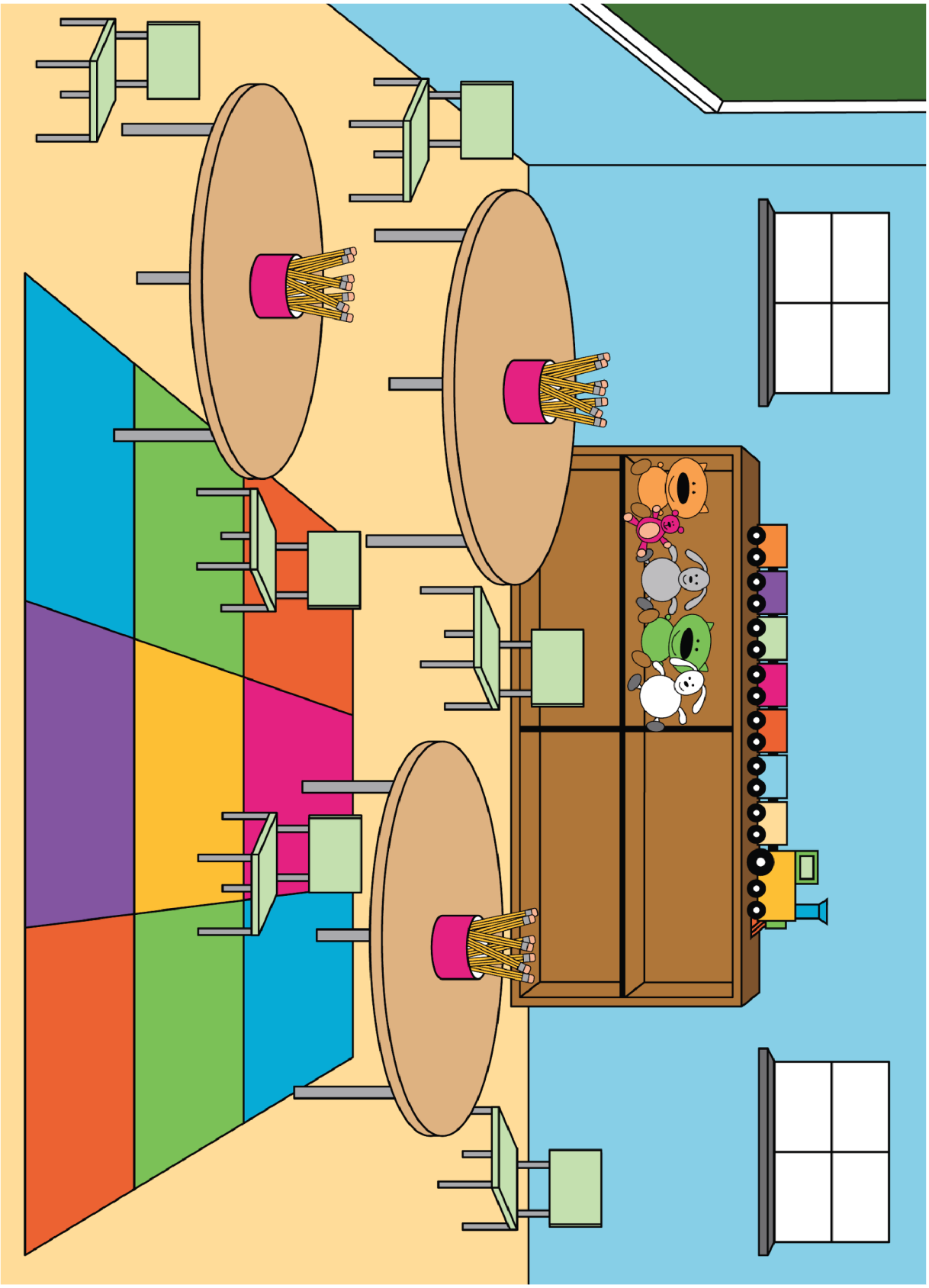

Imagen G

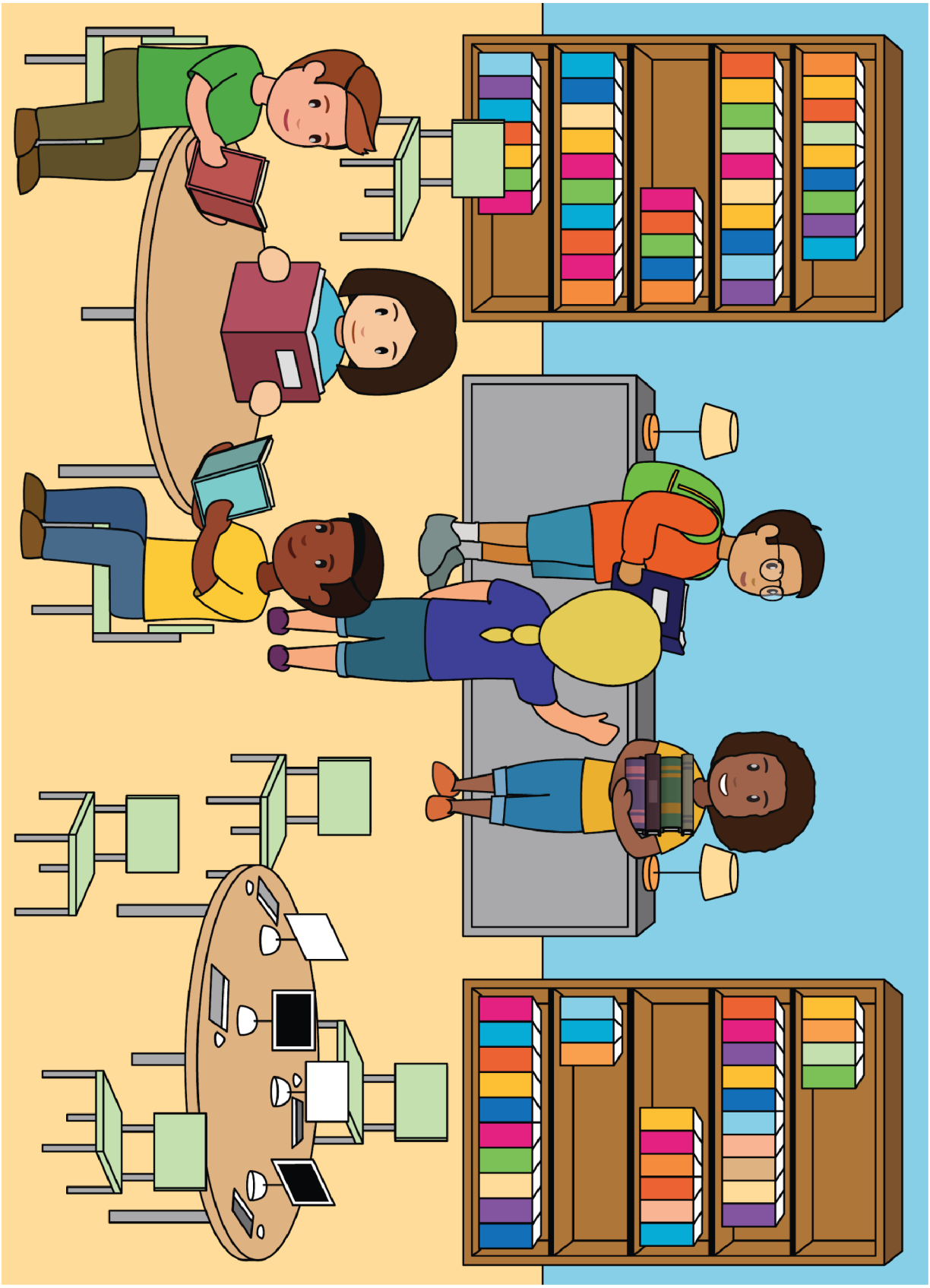

Imagen H

Instrucciones:

- Compañero A:
  - Escoge una imagen. Escribe una letra.
  - Inventa un problema-historia sobre la imagen.
    Usa la suma o la resta.
- Compañero B: resuelve el problema. Escribe una ecuación que corresponda a la historia.
- Háganlo por turnos.

imagen: _____ ecuación: _____
imagen: _____ ecuación: _____
imagen:_____ ecuación: _____
imagen: _____ ecuación: _____

CC BY NC 2024 Illustrative Mathematics®