Unidad 7, Lección 5

# Algunos triángulos, todos los triángulos

Descubramos qué hace que una figura sea un triángulo.

## Calentamiento

### Cuáles tres van juntos: Más figuras

¿Cuáles 3 van juntas?

**A**

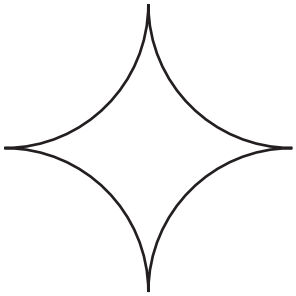

**B**

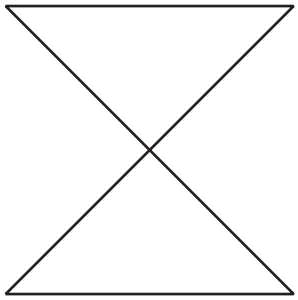

**C**

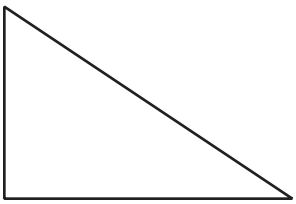

**D**

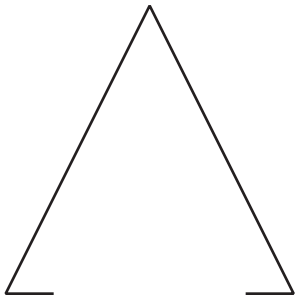

Actividad 1

## Triángulos y no triángulos

1.

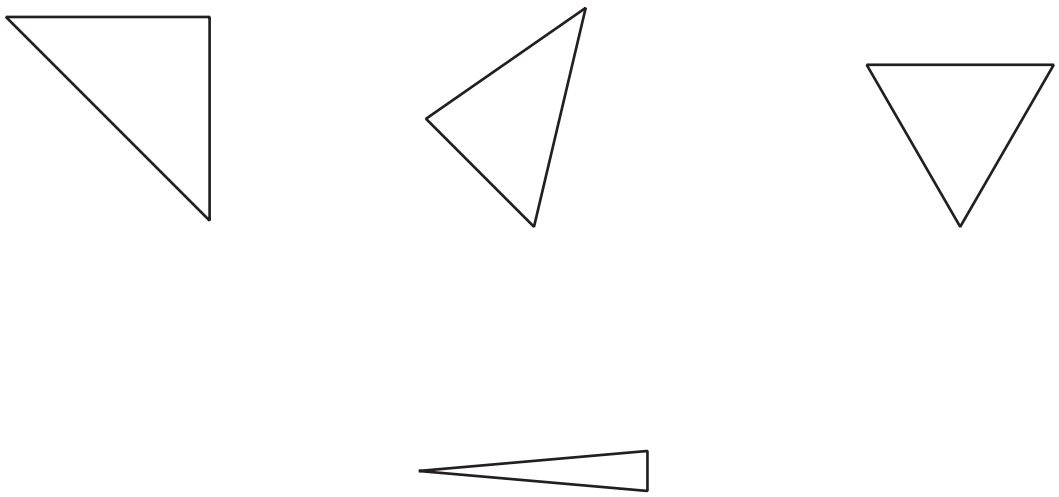

Estos son triángulos.

¿En qué se parecen todos estos triángulos?

2.

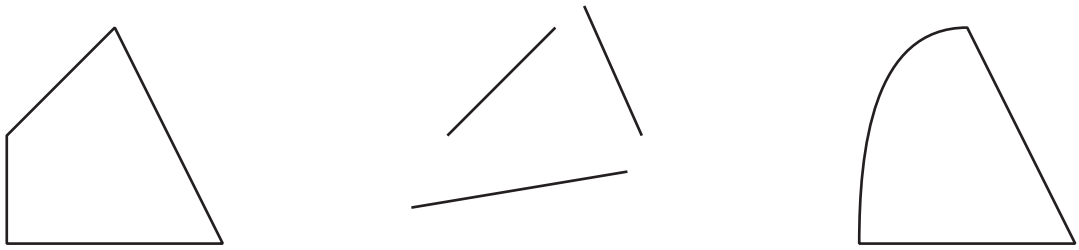

Estos *no son* triángulos.

¿Qué hace que estas figuras sean diferentes a los triángulos?

Actividad 2

## Dibujemos triángulos

1.

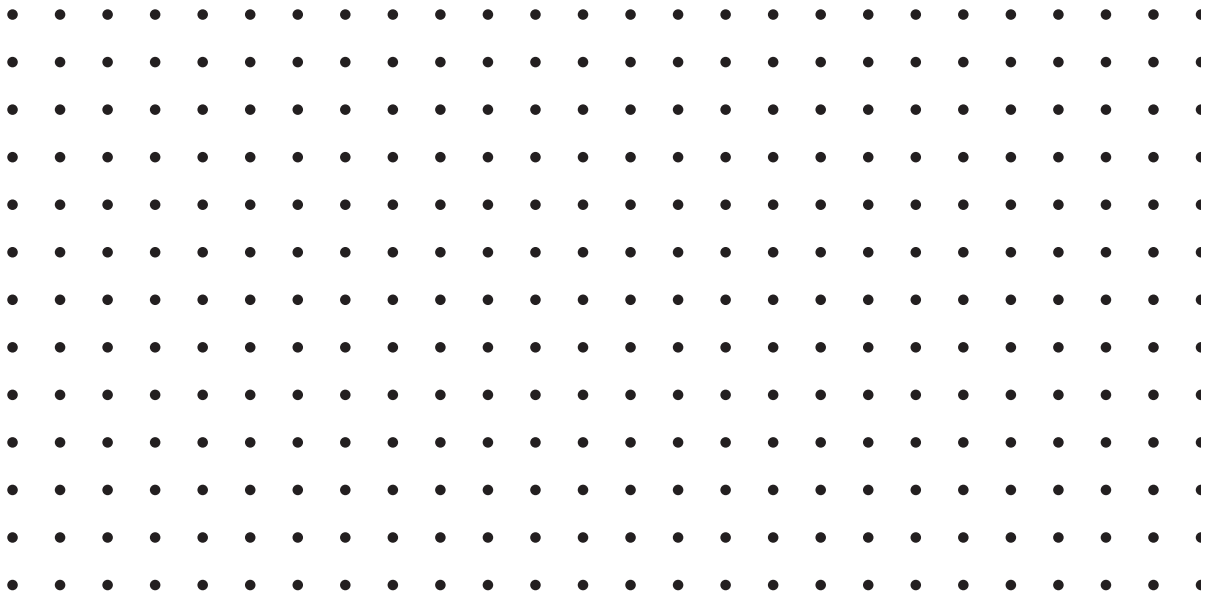

Escoge 3 puntos. Une los puntos.

2.

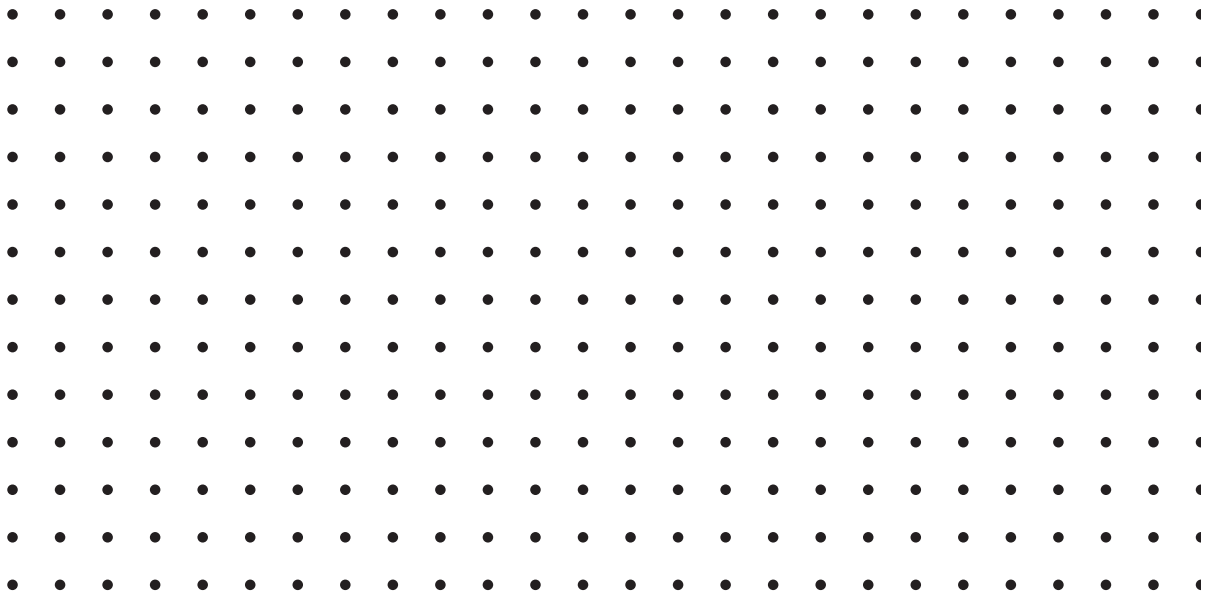

Dibuja 3 triángulos diferentes.

3.

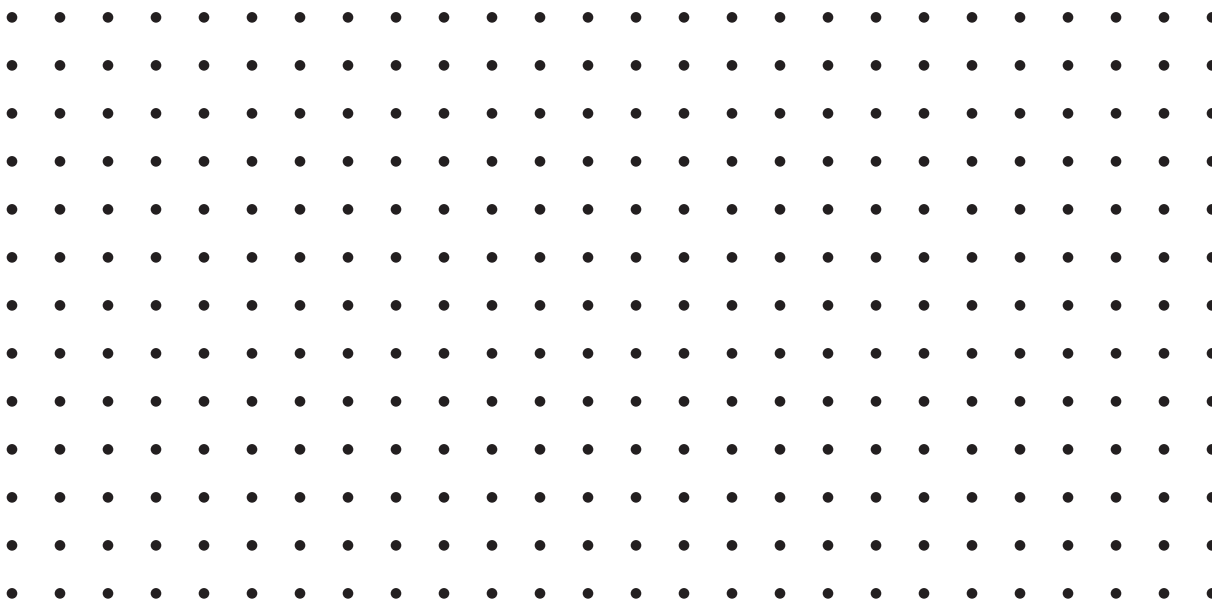

Dibuja 3 figuras diferentes que *no* sean triángulos.

CC BY NC 2024
Illustrative Mathematics®

Actividad 3

## Centros: Momento de escoger

Escoge un centro.

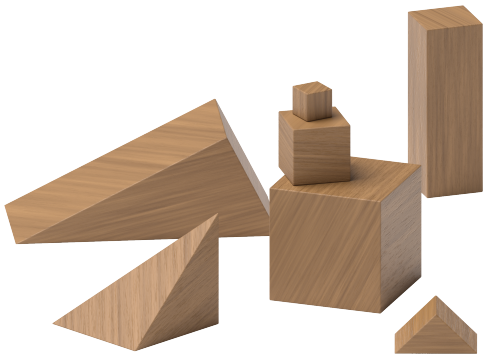

Bloques sólidos geométricos

¿En qué se parecen?

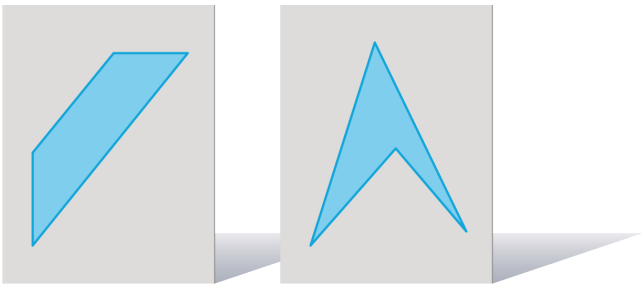

Compara

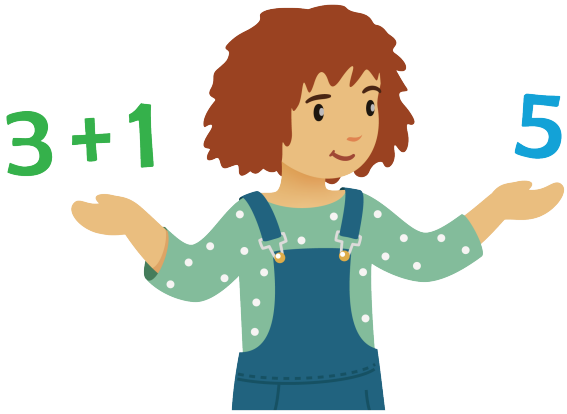


Contar colecciones

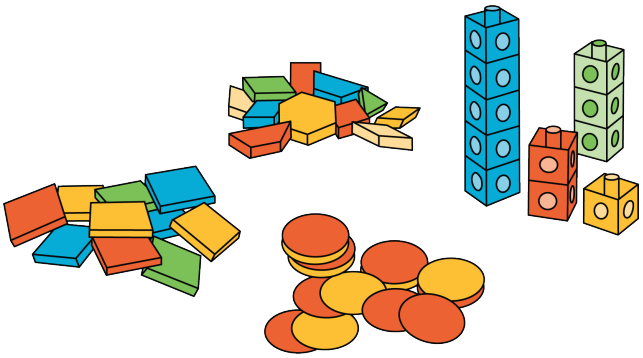


CC BY NC 2024
Illustrative Mathematics®