Rectángulos y cuadrados

Descubramos qué hace que una figura sea un rectángulo o un cuadrado.

Calentamiento

Conversación numérica: Algunas sumas

Encuentra mentalmente el valor de cada expresión.

- $57 + 10$
- $57 + 11$
- $57 + 21$
- $57 + 42$

Actividad 1

Rectángulos y cuadrados

1.

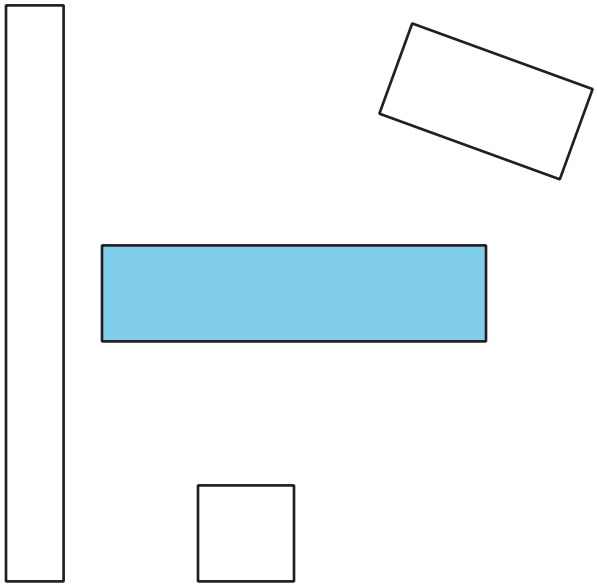

Estos son rectángulos.

¿En qué se parecen todos estos rectángulos?

2.

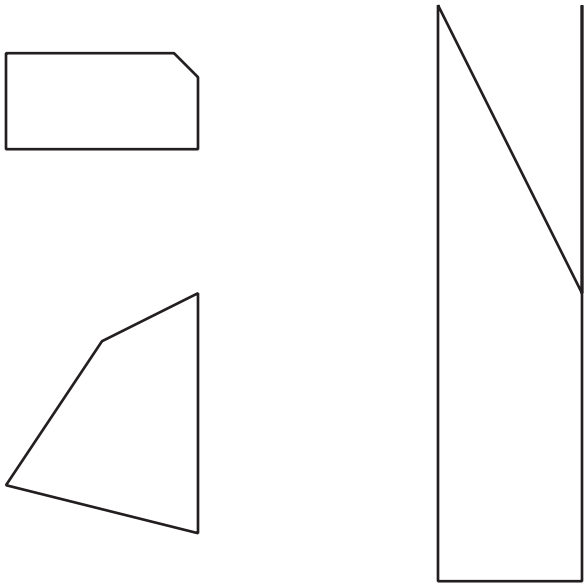

Estos *no son* rectángulos.

¿Qué hace que estas figuras sean diferentes de los rectángulos?

3.

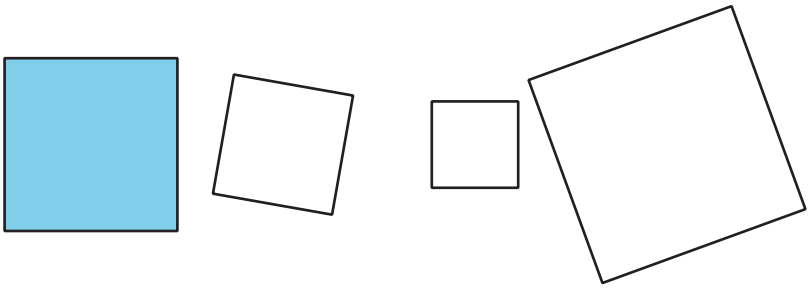

Estos son cuadrados.

¿En qué se parecen todos estos cuadrados?

 CC BY NC 2024
Illustrative Mathematics®

4.

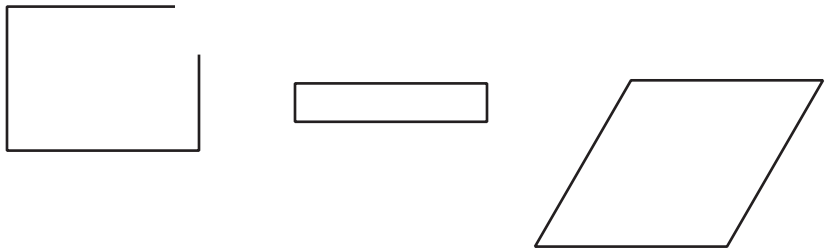

Estos *no son* cuadrados.

¿Qué hace que estas figuras sean diferentes de los cuadrados?

CC BY NC 2024
Illustrative Mathematics®

Actividad 2

Dibujemos rectángulos y cuadrados

1.

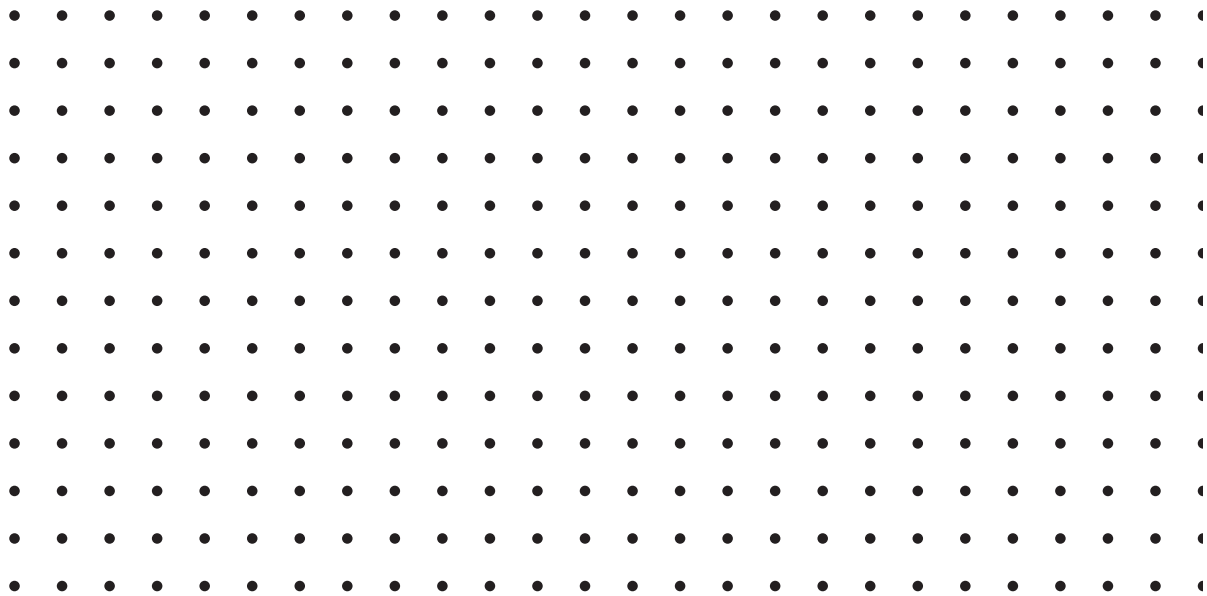

Dibuja 5 rectángulos.

¿Cómo sabes que estos son rectángulos?

2.

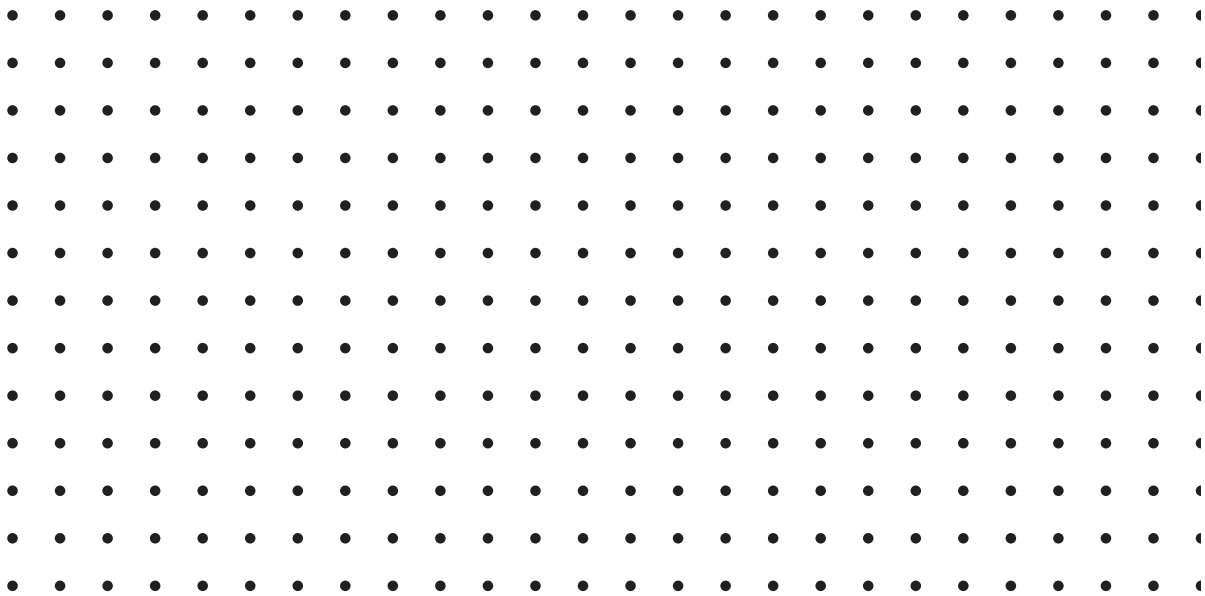

Dibuja 3 figuras que *no* sean rectángulos.

¿Cómo sabes que *no* son rectángulos?

CC BY NC 2024
Illustrative Mathematics®

3.

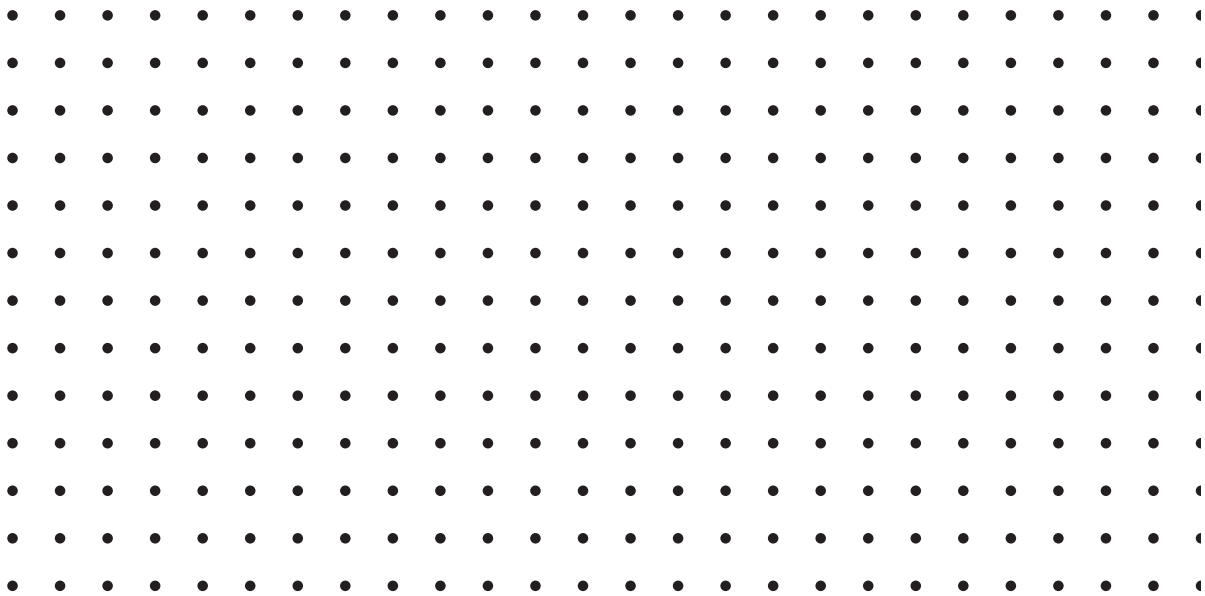

Dibuja 5 cuadrados.

¿Cómo sabes que estos son cuadrados?

CC BY NC 2024
Illustrative Mathematics®

4.

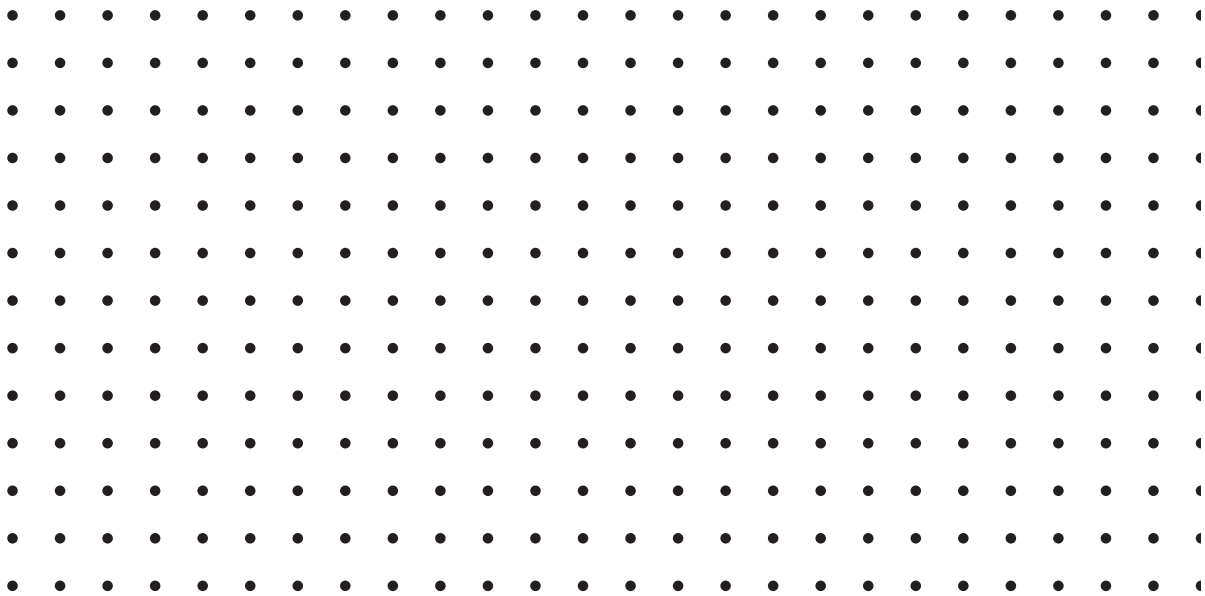

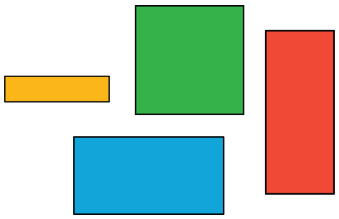

Dibuja 3 figuras que *no* sean cuadrados.

¿Cómo sabes que *no* son cuadrados?

CC BY NC 2024
Illustrative Mathematics®