Unidad 7, Lección 6

Distancia alrededor de las figuras

Encontremos la distancia alrededor de las figuras.

Calentamiento

Observa y pregúntate: Clips y figuras

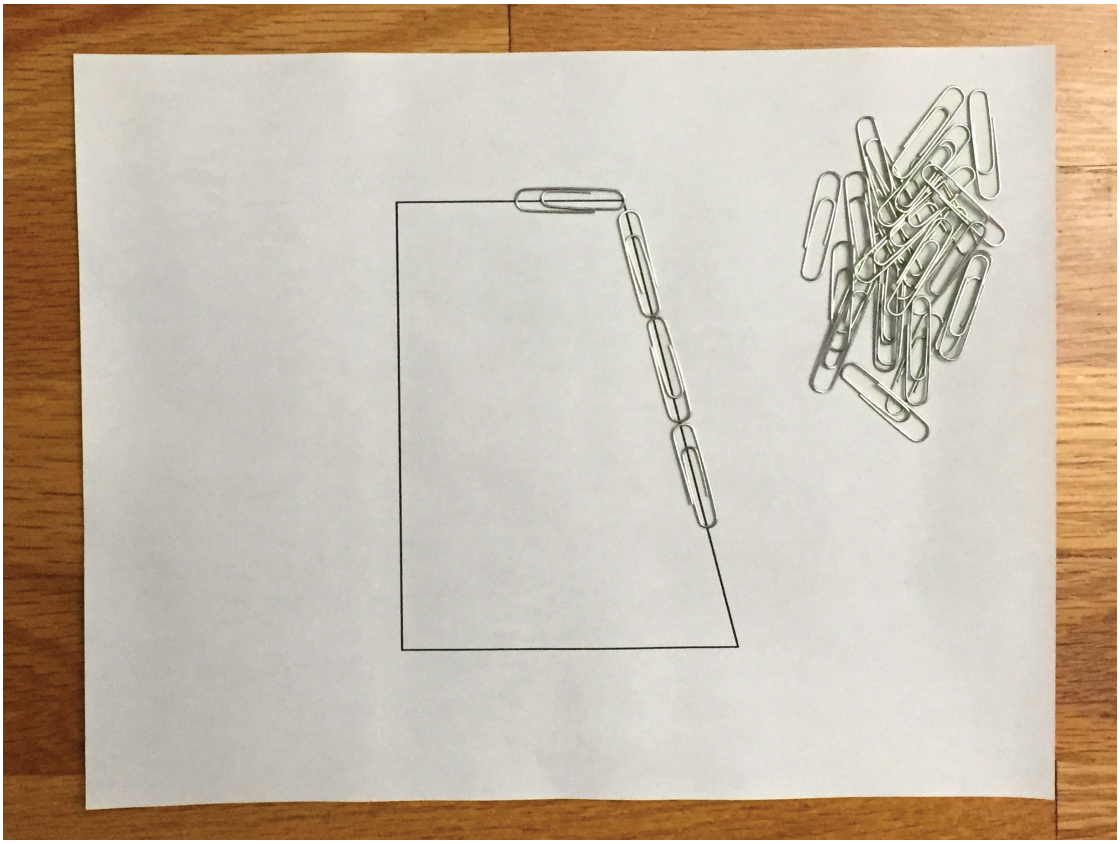

¿Qué observas? ¿Qué te preguntas?

Actividad 1

¿Qué se necesita para construir las figuras?

Su profesor les va a dar 4 figuras en unas hojas y algunos clips.

En grupo, decidan para cuál figura se necesitan más clips para construirla. Expliquen o muestren cómo lo saben. Anoten aquí lo que encontraron. Si les ayuda, hagan dibujos.

A

B

C

D

Actividad 2

Distancia alrededor

Encuentra el perímetro de cada figura. Explica o muestra tu razonamiento.

A

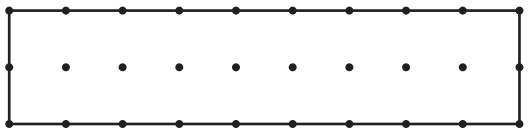

B

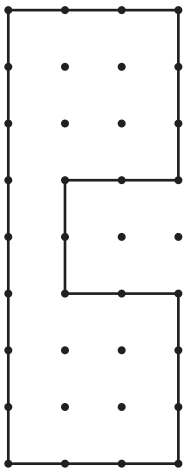

C

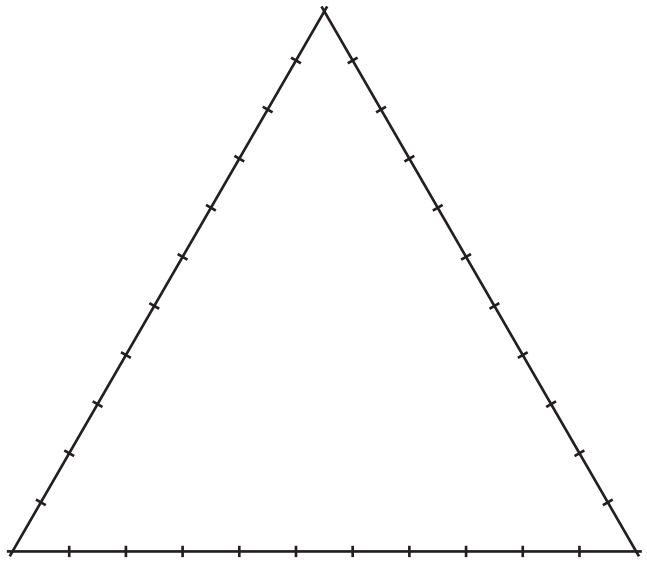

D

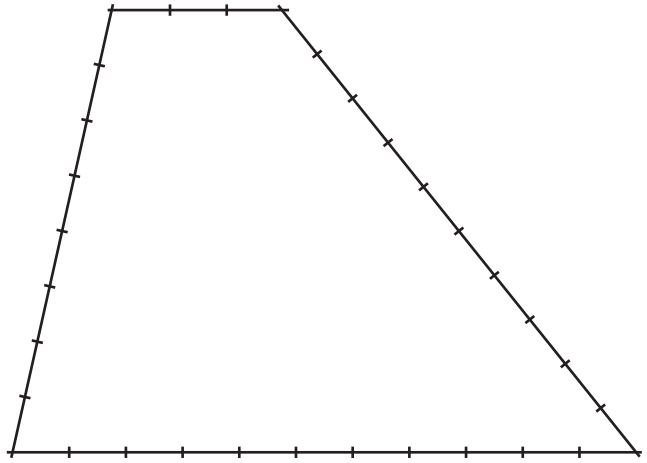

E

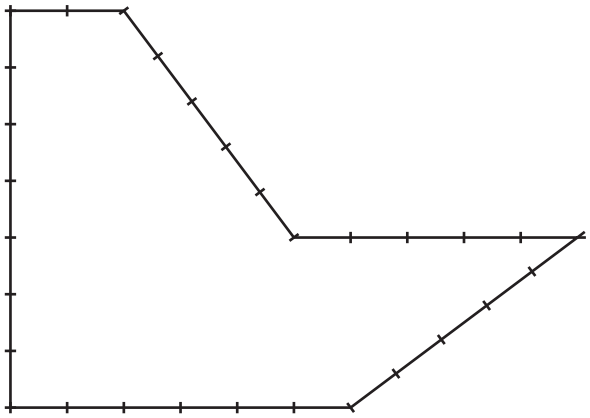